تعداد سوالات : تستي : ۲۵ تشريحي : ۵ زمان آزمون (دقيقه) : تستي : ۶۰ تشريحي : ۶۰ سري سوال : يک ۱

عنوان درس : معماری کامپیوتر،معماری کامپیوتر و سازمان آن

رشته تحصيلي/کد درس : مهندسی کامپیوتر(نرم افزار) ۱۱۱۵۰۸۲ - ، مهندسی کامپیوتر-نرم افزار، علوم کامپیوتر(چندبخشی)، مهندسی فناوری اطلاعات (چندبخشی)، مهندسی فناوری اطلاعات، مهندسی کامپیوتر(سخت افزار)، مهندسی کامپیوتر-نرم افزار(چندبخشی) مهندسی مدیریت اجرایی ۱۱۱۵۱۹۱ - ، علوم کامپیوتر ۱۱۱۹۰۱۰ - ، مهندسی پزشکی - بالینی ۱۵۱۱۰۸۲ - ، مهندسی ، - ۱۱۱۵۱۴۳ برق - گرایش الکترونیک، مهندسی برق - گرایش مهندسی پزشکی (بیوالکتریک)۱۵۱۱۰۹۲

استفاده از ماشین حساب مهندسی مجاز است

۱ - عملگر Insert از کدام عملگر ها به ترتیب (از چپ به راست) استفاده می کند؟

۱. Mask-OR ۲. OR-Mask ۳. Mask-Set ۴. Set-Mask

۲ - با شروع از مقدار اولیه R=11011101 برای ثبات R تعیین کنید پس از اجرای ریزعملیات زیر به ترتیب مقدار نهایی R کدام گزینه است؟

از راست به چپ (یک شیفت به چپ-یک شیفت چرخشی به راست- یک شیفت به راست منطقی- یک شیفت به چپ چرخشی- یک شیفت حسابی به راست)

۱. 01011101 ۲. 01011100 ۳. 00101110 ۴. سرریز اتفاق می افتد.

۳ -

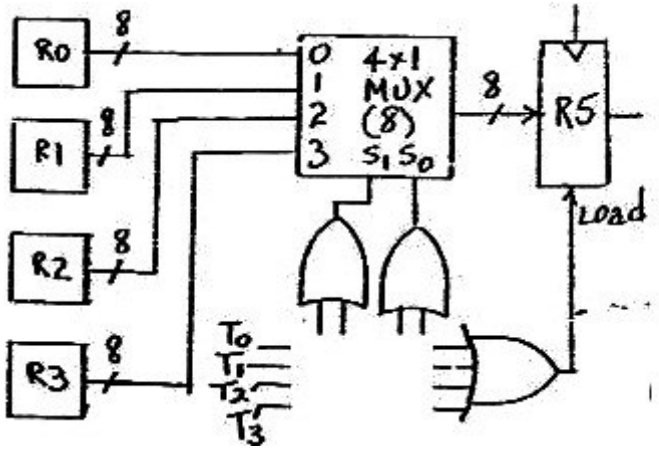

خروجی چهار ثبات 8 بیتی R1، R2، R3، R4 مطابق شکل از طریق یک ماکس 4x1 به ورودی ثبات R5 وصل شده است. انتقالات بصورت زیر است ، معادلات خطوط انتخاب مالتی پلکسر کدام گزینه است؟

$T_0: R_5 \leftarrow R_0$
$T_1: R_5 \leftarrow R_1$
$T_2: R_5 \leftarrow R_2$
$T_3: R_5 \leftarrow R_3$

۱. $S_1 = T_1 + T_3$ ، $S_0 = T_1 + T_2$

۲. $S_1 = T_2 + T_3$ ، $S_0 = T_1 + T_3$

۳. $S_1 = T_1 + T_3$ ، $S_0 = T_2 + T_3$

۴. $S_1 = T_1 + T_2$ ، $S_0 = T_1 + T_3$

تعداد سوالات : تستي : ۲۵ تشريحي : ۵ زمان آزمون (دقيقه) : تستي : ۶۰ تشريحي : ۶۰ سري سوال : ۱ يک

عنوان درس : معماری کامپیوتر،معماری کامپیوتر و سازمان آن

رشته تحصيلي/کد درس : مهندسی کامپیوتر(نرم افزار) ۱۱۱۵۰۸۲ - ، مهندسی کامپیوتر-نرم افزار، علوم کامپیوتر(چندبخشی)، مهندسی فناوری اطلاعات (چندبخشی)، مهندسی فناوری اطلاعات، مهندسی کامپیوتر(سخت افزار)، مهندسی کامپیوتر-نرم افزار(چندبخشی) ۱۱۱۵۱۴۳ - ، مهندسی مدیریت اجرایی ۱۱۱۵۱۹۱ - ، علوم کامپیوتر ۱۱۱۹۰۱۰ - ، مهندسی پزشکی - بالینی ۱۵۱۱۰۸۲ - ، مهندسی برق - گرایش الکترونیک، مهندسی برق - گرایش مهندسی پزشکی (بیوالکتریک)۱۵۱۱۰۹۲

۴ -

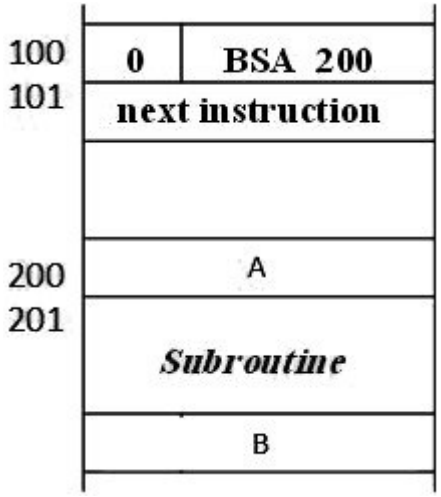

در شکل مقابل در صورتی که PC=100 باشد و دستور BSA را بخوانیم، با توجه ریز دستورات مربوط به BSA ، محتویات حافظه در قسمتهای A و B کدام است؟

۱. A=100 B=0 BUN 201
۲. A=101 B=0 BUN 200
۳. A=101 B=1 BUN 200
۴. A=100 B=1 BUN 100

۵ -

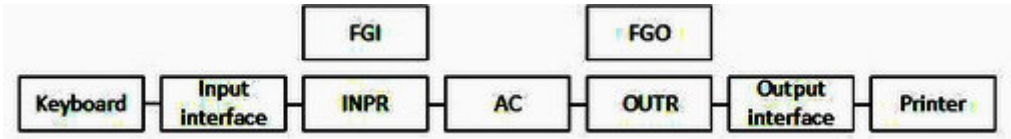

در سیستم ورودی خروجی زیر نحوه ارسال داده ها از واسط دستگاه ورودی به ثبات INPR و از INPR به AC و از AC به OUTR و از OUTR به واسط خروجی بترتیب از راست به چپ کدام گزینه است؟

۱. سریال- موازی- سریال- موازی
۲. سریال- موازی- موازی- سریال
۳. موازی- سریال- موازی- سریال
۴. موازی- سریال- سریال- موازی

۶ - کدام ویژگي از ویژگي هاي کامپیوتر RISC است؟

۱. قالب دستورات با طول متغیر
۲. تعداد زیاد دستورالعمل
۳. اجراي دستورات در سیکل هاي متعدد
۴. روشهاي آدرس دهي نسبتا کم

تعداد سوالات : تستي : ۲۵ تشريحي : ۵ زمان آزمون (دقيقه) : تستي : ۶۰ تشريحي : ۶۰ سري سوال : ۱ یک

عنوان درس : معماری کامپیوتر،معماری کامپیوتر و سازمان آن

رشته تحصيلي/كد درس : مهندسی کامپیوتر(نرم افزار) ۱۱۱۵۰۸۲ - ، مهندسی کامپیوتر-نرم افزار، علوم کامپیوتر(چندبخشی)، مهندسی فناوری اطلاعات (چندبخشی)، مهندسی فناوری اطلاعات، مهندسی کامپیوتر(سخت افزار)، مهندسی کامپیوتر-نرم افزار(چندبخشی) ۱۱۱۵۱۴۳ - ، مهندسی مدیریت اجرایی ۱۱۱۵۱۹۱ - ، علوم کامپیوتر ۱۱۱۹۰۱۰ - ، مهندسی پزشکی - بالینی ۱۵۱۱۰۸۲ - ، مهندسی برق - گرایش الکترونیک، مهندسی برق - گرایش مهندسی پزشکی (بیوالکتریک)۱۵۱۱۰۹۲

۷ - در کدام روال آدرس ریز دستور بعدی مشخص می گردد و در قسمت مربوط به انشعاب چه دستوری تعیین کننده CAR جدید است؟

۱. INDRCT،JMP ۲. INDRCT،MAP ۳. FETCH،JMP ۴. FETCH، MAP

۸ - در قالب ریزدستورات يك كامپيوتر از 9 بيت براي نشان دادن ريزعمليات استفاده شده است، در صورتي كه بخواهيم بيشترين تعداد ريزعمليات را كد كنيم كدام انتخاب مناسب است؟

۱. ميدان ريزعمليات را به دو قسمت 4 و5 بيتي تقسيم مي كنيم.
۲. ميدان ريزعمليات را به سه قسمت دو قسمت 2و يك 5 بيتي تقسيم مي كنيم.
۳. ميدان ريزعمليات را به دو قسمت 3و6 بيتي تقسيم مي كنيم.
۴. ميدان ريزعمليات را به سه قسمت 3 بيتي تقسيم مي كنيم.

۹ - براي يك كامپيوتر با 16 ثبات 32 بيتي و يك ALU با 32 عمل و يك شيفت دهنده با 8 عمل شيفت، به گذرگاه متصل هستند، با توجه به اينكه هر كلمه كنترلي حداكثر 3 ريز عمل را مي تواند نشان دهد، كلمه كنترلي واحد كنترل چند بيتي است؟

۱. 12bit ۲. 56bit ۳. 20bit ۴. 32bit

۱۰ -در يك كامپيوتر كه از پشته ثباتي به ظرفيت 128KB با كلمات يك بايتي استفاده مي كند ، اشاره گر پشته چند بيتي بايد باشد؟

۱. 20 ۲. 17 ۳. 10 ۴. 7

۱۱ - دستورات صفر آدرسه در كامپيوتري كه از حافظه پشته اي استفاده مي كند جزو كداميك از مدهاي آدرس دهي CPU مي باشد؟

۱. بلافصل ۲. نسبي ۳. ضمني ۴. غير مستقيم

۱۲ -كامپيوتر پايه داراي 12 ثبات و يك واحد حافظه اصلي با كلمات 16 بيتي است. آخرين آدرس حافظه 3FF است.(به ترتيب از چپ به راست) تعداد بيت هاي انتخاب گذرگاه, ثبات PC , ثباتAR ,ثباتDR و ثبات AC، از چپ به راست، كدام مورد است؟

۱. 4،16،16،11،12 ۲. 4،10،10،16،16 ۳. 4،11،11،16،16 ۴. 3،10،10،16،16

۱۳ - در یک کامپیوتر 8 بیتی مقدار اولیه ثبات R ، 72 (در مبنای 16) است ، اگر ثبات R را با عملوند 1E جمع کنیم مقادیر بیتهای وضعیت معادل کدام گزینه است؟

V	Z	S	C

۱. 1 0 0 0 ۲. 0 1 1 0 ۳. 0 0 1 0 ۴. 1 0 1 0

تعداد سوالات : تستي : ۲۵ تشريحي : ۵ زمان آزمون (دقيقه) : تستي : ۶۰ تشريحي : ۶۰ سري سوال : يک ۱

عنوان درس : معماری کامپیوتر،معماری کامپیوتر و سازمان آن

رشته تحصيلي/کد درس : مهندسی کامپیوتر(نرم افزار) ۱۱۱۵۰۸۲ - ، مهندسی کامپیوتر-نرم افزار، علوم کامپیوتر(چندبخشی)، مهندسی فناوری اطلاعات (چندبخشی)، مهندسی فناوری اطلاعات، مهندسی کامپیوتر(سخت افزار)، مهندسی کامپیوتر-نرم افزار(چندبخشی) مهندسی مدیریت اجرایی ۱۱۱۵۱۹۱ - ، علوم کامپیوتر ۱۱۱۹۰۱۰ - ، مهندسی پزشکی - بالینی ۱۵۱۱۰۸۲ - ، مهندسی ، - ۱۱۱۵۱۴۳ برق - گرایش الکترونیک، مهندسی برق - گرایش مهندسی پزشکی (بیوالکتریک)۱۵۱۱۰۹۲

۱۴ - در یک پایپ لاین K مرحله ای با زمانهای متفاوت ، تسریع از کدام رابطه قابل محاسبه است؟ (t_p کلاک پایپ لاین و t_i زمان مراحل است)

۱. $s=\frac{n\sum_{i=1}^{k}t_i}{(K+(n-1))t_p}$

۲. $s=\frac{nKt_p}{(K+(n-1))t_p}$

۳. $s=\frac{nt_p}{(K+n-1))t_p}$

۴. $s=\frac{(n\sum_{i=1}^{k}t_i)t_p}{(K+(n-1))t_p}$

۱۵ - تعداد سیکل ساعت براي انجام 200 تکلیف در يك پايپ لاين6 قطعه اي (بدون در نظر گرفتن مشکلات ممکن) ، کدام گزینه است؟

۱. 199 سیکل
۲. 200 سیکل
۳. 205 سیکل
۴. 206 سیکل

۱۶ - در اجرای برنامه زیر در یک پایپ لاین سه مرحله ای شامل مراحل I (واکشی) ، A (عمل ALU) و E (اجرا) کدامیک از مشکلات پایپ لاین رخ می دهد و در چه زمانی اجرای تمام دستورات به پایان می رسد ؟

```
JMP  L1
LOAD R1
LOAD R2
ADD  R1،R2
```

۱. وابستگی داده ای مربوط به R1 و نیاز به منبع مشترک، 6 سایکل طول می کشد.
۲. فقط دستور اول که موجب مشکل انشعاب می گردد، 6 سایکل طول می کشد.
۳. مشکل انشعاب ، وابستگی داده ای و تنازع روی منبع مشترک، 8 سایکل طول می کشد.
۴. وابستگی داده ای مربوط به R2 و مشکل انشعاب ، 9 سایکل طول می کشد.

۱۷ - برای ضرب دو عدد بصورت AxB که A چهار بیتی و B سه بیتی است، بترتیب چند تمام جمع کننده و چند نیم جمع کننده لازم است؟ (راست به چپ)

۱. 12 و 3
۲. 5 و 3
۳. 3 و 5
۴. 3 و 12

۱۸ - در کدام روش طراحي گذرگاه I/O و حافظه کنار هم ،دستورات جداگانه اي براي کار با هر کدام وجود دارد؟

۱. گذرگاه مجزا
۲. گذرگاه نیمه مشترك
۳. گذرگاه مشترك
۴. گذرگاه مجزا - مشترك

تعداد سوالات : تستي : ۲۵ تشريحي : ۵ زمان آزمون (دقيقه) : تستي : ۶۰ تشريحي : ۶۰ سري سوال : ۱ یک

عنوان درس : معماری کامپیوتر،معماری کامپیوتر و سازمان آن

رشته تحصيلي/كد درس : مهندسی کامپیوتر(نرم افزار) ۱۱۱۵۰۸۲ - ، مهندسی کامپیوتر-نرم افزار، علوم کامپیوتر(چندبخشی)، مهندسی فناوری اطلاعات (چندبخشی)، مهندسی فناوری اطلاعات، مهندسی کامپیوتر(سخت افزار)، مهندسی کامپیوتر-نرم افزار(چندبخشی) ۱۱۱۵۱۴۳ - ، مهندسی مدیریت اجرایی ۱۱۱۵۱۹۱ - ، علوم کامپیوتر ۱۱۱۹۰۱۰ - ، مهندسی پزشکی - بالینی ۱۵۱۱۰۸۲ - ، مهندسی برق - گرایش الکترونیک، مهندسی برق - گرایش مهندسی پزشکی (بیوالکتریک)۱۵۱۱۰۹۲

۱۹ - یک کامپیوتر از روش انتقال داده سریال ناهمگام با سرعت انتقال 10 کاراکتر در ثانیه، استفاده می کند، در ابتدای هر انتقال 2 بیت شروع 0 و در انتهای هر انتقال 2 بیت 1 ارسال می کند، نرخ انتقال داده در این کامپیوتر چقدر است؟

۱. 110bps ۲. 1100bps ۳. 120bps ۴. 1200bps

۲۰ - کدام شکل مربوط به انتقال داده ناهمگام با روش Handshaking (دست دهی) آغاز شونده با مقصد است؟

۱.
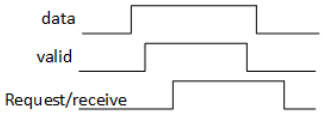

۲.
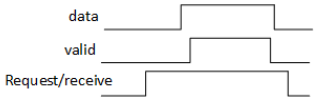

۳.
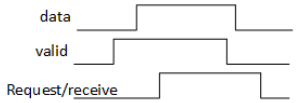

۴.
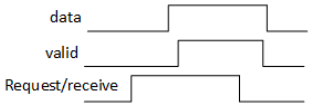

۲۱ - کدام گزینه در مورد دو روش DMA و IOP از روشهاي انتقال داده با وسايل جانبي درست است؟

۱. IOP مستقل از CPU وي كنترلر DMA ،توسط CPU آماده سازي مي شود.
۲. كنترلر DMA مستقل از CPU وي IOP ،توسط CPU آماده سازي مي شود.
۳. IOP و كنترلر DMA هر دو مستقل از CPU براي انتقال داده استفاده مي شوند
۴. IOP و كنترلر DMA هر دو توسط CPU آماده سازي و براي انتقال داده استفاده مي شوند.

۲۲ - در یک کامپیوتر برای تولید حافظه RAM 4096 بایتی از تراشه های RAM 128 بایتی و برای ایجاد ROM 4096 بایتی از تراشه های ROM 512 بایتی استفاده شده است. اندازه رمزگشا جهت دسترسی به آدرس کلمات برای هرکدام ، چگونه است؟

۱. برای RAM دیکدر 6x64 و برای ROM دیکدر 5x32
۲. برای RAM دیکدر3x8 و برای ROM دیکدر5x32
۳. برای RAM دیکدر 5x32 و برای ROM دیکدر 3x8
۴. برای RAM دیکدر 6x64 و برای ROM دیکدر 3x8

۲۳ - نرخ برخورد درحافظه کش یک کامپیوتر 95٪ است،زمان دسترسی به حافظه کش 100ns و زمان دسترسی به حافظه اصلی 1000ns می باشد، میانگین زمان دسترسی CPU به داده ها در این کامپیوتر چقدر است؟

۱. 200ns ۲. 190ns ۳. 150ns ۴. 1100ns

WWW.20FILE.ORG

تعداد سوالات : تستي : ۲۵ تشريحي : ۵ زمان آزمون (دقيقه) : تستي : ۶۰ تشريحي : ۶۰ سري سوال : ۱ یک

عنوان درس : معماری کامپیوتر،معماری کامپیوتر و سازمان آن

رشته تحصيلي/كد درس : مهندسی کامپیوتر(نرم افزار) ۱۱۱۵۰۸۲ - ، مهندسی کامپیوتر-نرم افزار، علوم کامپیوتر(چندبخشی)، مهندسی فناوری اطلاعات (چندبخشی)، مهندسی فناوری اطلاعات، مهندسی کامپیوتر(سخت افزار)، مهندسی کامپیوتر-نرم افزار(چندبخشی) ۱۱۱۵۱۴۳ - ، مهندسی مدیریت اجرایی ۱۱۱۵۱۹۱ - ، علوم کامپیوتر ۱۱۱۹۰۱۰ - ، مهندسی پزشکی - بالینی ۱۵۱۱۰۸۲ - ، مهندسی برق - گرایش الکترونیک، مهندسی برق - گرایش مهندسی پزشکی (بیوالکتریک)۱۵۱۱۰۹۲

۲۴ - در صورتی که دسترسی به حافظه نهان از طریق نگاشت مستقیم باشد ، با توجه فرمت زیر برای کلمه حافظه کش ، ظرفیت حافظه کش چقدر است ؟ و آدرس (000A2B4F) در کدام بلوک قرار دارد؟

Tag 21	Block 7	Word 4

۱. 2K ، 52 ۲. 1K ، 48 ۳. 128،52 ۴. 4k ، 48

۲۵ - یک حافظه نهان 2way -associative (تداعیگر دو مجموعه ای) و حافظه اصلی 128Kx32 در یک سیستم استفاده می شود، در صورتی که حافظه کش 1024 مدخل داشته باشد هر سطر حافظه کش چند بیتی است؟

۱. 64bit ۲. 24bit ۳. 78bit ۴. 32bit

سوالات تشریحی

۱ - فلوچارت سیکل وقفه را کشیده و توضیح دهید. ۱،۴۰ نمره

۲ - ریز برنامه کنترلی مربوط به دستور ADD را با اشاره به ریزدستورات و زیر روالهای مربوط به آن، بطور کامل توضیح دهید. ۱،۴۰ نمره

۳ - اختلاف عمده بین دستورالعمل انشعاب ، فراخوانی زیرروال و وقفه برنامه چیست؟ ۱،۴۰ نمره

۴ - یک جمع کننده BCD سه رقمی را با روشهای تمام موازی و روش رقم سریال- بیت موازی طراحی کنید. ۱،۴۰ نمره

۵ - از روشهای اولویت بندی وقفه و ترتیب در سرویس دهی ، روش اولویت بندی موازی را برای 8 دستگاه I/O متقاضی وقفه طراحی و توضیح دهید. ۱،۴۰ نمره