WWW.20FILE.ORG

تعداد سوالات : تستی : ۲۵ **تشریحی :** ۵ | **زمان آزمون (دقیقه) : تستی :** ۶۰ **تشریحی :** ۶۰ | **سری سوال :** یک ۱

درس : معماری کامپیوتر

رشته تحصیلی/کد درس : مهندسی کامپیوتر(نرم افزار)،مهندسی کامپیوتر(نرم افزار)کاردانی،مهندسی کامپیوتر(گرایش نرم افزار) ۱۱۱۵۰۸۲ - ،مهندسی فناوری اطلاعات،مهندسی فناوری اطلاعات (چندبخشی)،مهندسی کامپیوتر-نرم افزار(چندبخشی)،علوم کامپیوتر(چندبخشی مهندسی کامپیوتر(سخت افزار)چندبخشی ۱۱۱۵۱۴۳ - ،مهندسی مدیریت اجرایی (چندبخشی) ۱۱۱۵۱۹۱ - ،علوم،(کامپیوتر۱۱۱۹۰۱۰

۱-

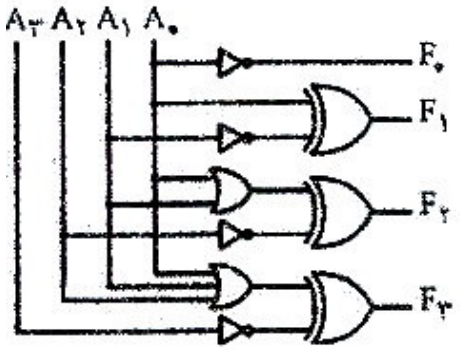

با توجه به مدار زیر و به فرض اینکه اعداد a و f در سیستم مکمل دو باشند رابطه بین این دو عدد چهاربیتی ($f=F_3 F_2 F_1$ F_0 , $a = A_3 A_2 A_1 A_0$) چیست؟

۱. f مکمل a است.

۲. f برابر با منفی a است.

۳. f برابر a+1 است.

۴. f برابر a-1 است.

۲- در مورد اعداد x=10000 و y=11110000 که بصورت مکمل ۲ نمایش داده شده اند کدام جمله صحیح است؟

۱. حاصل جمع x و y برابر صفر خواهد بود.

۲. x نشان دهنده عدد۱۶ و y نشان دهنده عدد۲۴۰ است.

۳. هردو نشان دهنده عدد ۱۶- هستند.

۴. هردو نشان دهنده عدد ۱۶ هستند.

WWW.20FILE.ORG

تعداد سوالات : تستی : ۲۵ تشریحی : ۵ **زمان آزمون (دقیقه) : تستی : ۶۰ تشریحی : ۶۰** **سری سوال : ۱ یک**

درس : معماری کامپیوتر

رشته تحصیلی/کد درس : مهندسی کامپیوتر(نرم افزار)،مهندسی کامپیوتر(نرم افزار)کاردانی،مهندسی کامپیوتر(گرایش نرم افزار) ۱۱۱۵۰۸۲ - ،مهندسی فناوری اطلاعات،مهندسی فناوری اطلاعات (چندبخشی)،مهندسی کامپیوتر-نرم افزار(چندبخشی)،علوم کامپیوتر(چندبخشی)،مهندسی کامپیوتر(سخت افزار)چندبخشی ۱۱۱۵۱۴۳ - ،مهندسی مدیریت اجرایی (چندبخشی) ۱۱۱۵۱۹۱ - ،علوم کامپیوتر۱۱۱۹۰۱۰

۳-

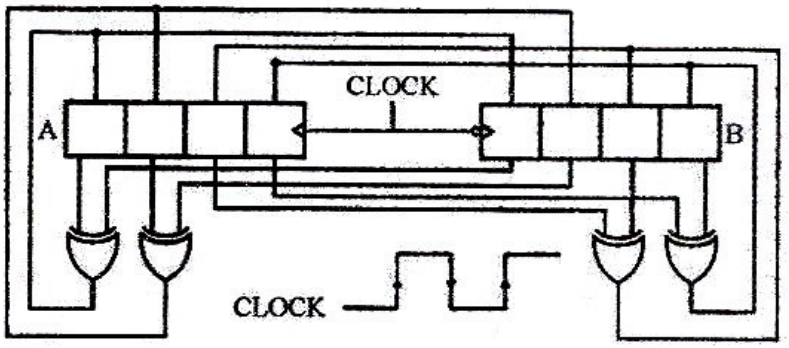

در شکل زیر ثبات A با لبه بالارونده وثبات B بالبه پایین رونده اطلاعات اعمال شده به ورودی خود را بار می کند. بعد از اعمال سیگنال clock چه اتفاقی می افتد؟

۱. ثبات Aبا مقدار A+B وثبات Bباصفر بار می شود.

۲. هردو ثبات A وB بامقدار A+B بار می شوند.

۳. محتوای دوثبات A وB جابجا می شود.

۴. محتوای دوثبات تغییر نمی کند.

۴- کدام عبارت صحیح است؟

۱. برای پیاده سازی گذرگاه مشترک با وجود ۸ ثبات ۱۶ بیتی، جهت پیاده سازی با روش بافر سه حالته به ۱۲۸ بافر ۳ حالته ویک رمزگشای ۸×۳ نیاز است وجهت پیاده سازی با MUX، به $8\times1\ MUX\ \ 16$ نیاز است.

۲. برای پیاده سازی گذرگاه مشترک با وجود ۸ ثبات ۱۶ بیتی، جهت پیاده سازی با روش بافر سه حالته به ۶۴ بافر ۳ حالته ویک رمزگشای ۱۶×۴ نیاز است وجهت پیاده سازی با MUX، به $8\times1\ MUX\ \ 16$ نیاز است.

۳. برای پیاده سازی گذرگاه مشترک با وجود ۸ ثبات ۱۶ بیتی، جهت پیاده سازی با روش بافر سه حالته به ۱۲۸ بافر ۳ حالته ویک رمزگشای۱۶×۴ نیاز است وجهت پیاده سازی با MUX، به $16\times1\ MUX\ \ 8$ نیاز است.

۴. برای پیاده سازی گذرگاه مشترک با وجود ۸ ثبات ۱۶ بیتی، جهت پیاده سازی با روش بافر سه حالته به ۶۴ بافر ۳ حالته ویک رمزگشای۸×۳ نیاز است وجهت پیاده سازی با MUX، به $16\times1\ MUX\ \ 8$ نیاز است.

۵- در یک ماشین یک آدرسه، کمترین تعداد دستورات لازم برای تعویض محتویات دو خانه حافظه با آدرس های x و y چقدر است؟

۱. ۶ ۲. ۵ ۳. ۴ ۴. ۳

WWW.20FILE.ORG

تعداد سوالات : تستی : ۲۵ **تشریحی :** ۵ | **زمان آزمون (دقیقه) : تستی :** ۶۰ **تشریحی :** ۶۰ | **سری سوال :** ۱ یک

درس : معماری کامپیوتر

رشته تحصیلی/کد درس: مهندسی کامپیوتر(نرم افزار)،مهندسی کامپیوتر(نرم افزار)کاردانی،مهندسی کامپیوتر(گرایش نرم افزار) ۱۱۱۵۰۸۲ - ،مهندسی فناوری اطلاعات،مهندسی فناوری اطلاعات (چندبخشی)،مهندسی کامپیوتر-نرم افزار(چندبخشی)،علوم کامپیوتر(چندبخشی)،مهندسی کامپیوتر(سخت افزار)چندبخشی ۱۱۱۵۱۴۳ - ،مهندسی مدیریت اجرایی (چندبخشی) ۱۱۱۵۱۹۱ - ،علوم کامپیوتر۱۱۱۹۰۱۰

۶- بافرض داشتن یک ماشین پشته ای (stack machine) مشخص کنید دستورات زیر کدام عبارت را اجرا می کند؟

```
PUSH  A
 PUSH  B
MUL
PUSH   C
SUB
PUSH   D
DIV
PUSH   C
PUSH   E
DIV
PUSH   A
ADD
PUSH   B
PUSH   F
MUL
SUB
ADD
```

۱. X =(A * B/D – C) + (C + A – B * F/E)

۲. X =(A * B– C) / D + (C / E + A – B * F)

۳. X =(A / D * B – C) + (A – B * F * C/E)

۴. X =(A * B/C – D + A – B * F * C/E)

WWW.20FILE.ORG

تعداد سوالات : تستی : ۲۵ **تشریحی :** ۵ | **زمان آزمون (دقیقه) : تستی :** ۶۰ **تشریحی :** ۶۰ | **سری سوال :** یک ۱

درس : معماری کامپیوتر

رشته تحصیلی/کد درس : مهندسی کامپیوتر(نرم افزار)،مهندسی کامپیوتر(نرم افزار)کاردانی،مهندسی کامپیوتر(گرایش نرم افزار) ۱۱۱۵۰۸۲ - ،مهندسی فناوری اطلاعات،مهندسی فناوری اطلاعات (چندبخشی)،مهندسی کامپیوتر-نرم افزار(چندبخشی)،علوم کامپیوتر(چندبخشی مهندسی کامپیوتر(سخت افزار)چندبخشی ۱۱۱۵۱۴۳ - ،مهندسی مدیریت اجرایی (چندبخشی) ۱۱۱۵۱۹۱ - ،علوم،(کامپیوتر۱۱۱۹۰۱۰

۷- جدول زیر محتوا وآدرس بخشی از حافظه اصلی یک کامپیوتر را نشان می دهد. (هر دو گروه در مبنای ده هستند)

ادرس	65	66	159	141	147	255	440	999	1000	1005
محتوا	139	141	41	159	170	85	96	141	12	159

۱)محتوای ثبات **Index** درست قبل از اجرای این دستورالعمل برابر شش است.

۲)هیچ رجیستر دیگری در تعیین آدرس نهایی دخالت ندارد.

۳)علامت @ به معنی آدرس دهی غیرمستقیم است.

مطلوب است محتوای رجیستر R_1 بعد از اجرای دستورالعمل زیر دراین ماشین:

LOAD R_1 , Index , @999

۱. ۱۴۱ ۲. ۱۴۷ ۳. ۱۵۹ ۴. ۱۷۰

WWW.20FILE.ORG

تعداد سوالات : تستی : ۲۵ **تشریحی :** ۵ | **زمان آزمون (دقیقه) : تستی :** ۶۰ **تشریحی :** ۶۰ | **سری سوال :** ۱ یک

درس : معماری کامپیوتر

رشته تحصیلی/کد درس : مهندسی کامپیوتر(نرم افزار)،مهندسی کامپیوتر(نرم افزار)کاردانی،مهندسی کامپیوتر(گرایش نرم افزار) ۱۱۱۵۰۸۲ - ،مهندسی فناوری اطلاعات،مهندسی فناوری اطلاعات (چندبخشی)،مهندسی کامپیوتر-نرم افزار(چندبخشی)،علوم کامپیوتر(چندبخشی)،مهندسی کامپیوتر(سخت افزار)چندبخشی ۱۱۱۵۱۴۳ - ،مهندسی مدیریت اجرایی (چندبخشی) ۱۱۱۵۱۹۱ - ،علوم کامپیوتر۱۱۱۹۰۱۰

۸-

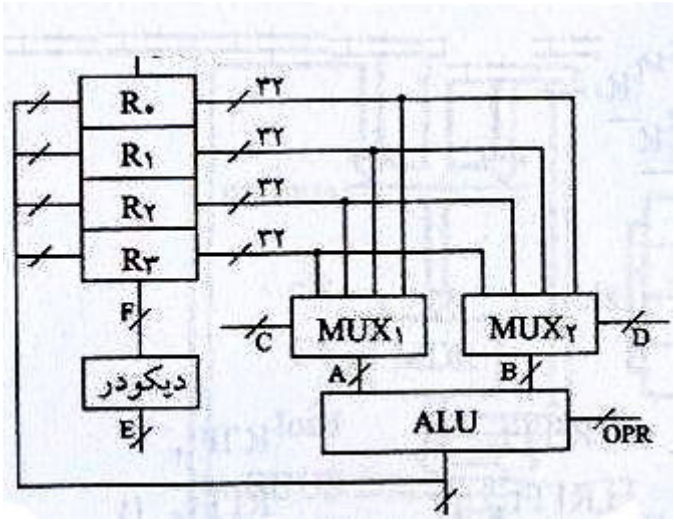

ساختار گذرگاه روبرو را در نظر بگیرید .

مجموعه خطوط A, B, C , D , E , F هرکدام چند بیتی هستند؟

۱. ۱۶، ۱۶، ۴، ۴، ۳، ۴

۲. ۳۲، ۳۲، ۲، ۲، ۱، ۲

۳. ۳۲، ۳۲، ۲، ۲، ۱، ۲

۴. ۱۶، ۱۶، ۲، ۲، ۲، ۴

WWW.20FILE.ORG

تعداد سوالات : تستی : ۲۵ **تشریحی :** ۵ | **زمان آزمون (دقیقه) : تستی :** ۶۰ **تشریحی :** ۶۰ | **سری سوال :** ۱ یک

درس : معماری کامپیوتر

رشته تحصیلی/کد درس : مهندسی کامپیوتر(نرم افزار)،مهندسی کامپیوتر(نرم افزار)کاردانی،مهندسی کامپیوتر(گرایش نرم افزار) ۱۱۱۵۰۸۲ - ،مهندسی فناوری اطلاعات،مهندسی فناوری اطلاعات (چندبخشی)،مهندسی کامپیوتر-نرم افزار(چندبخشی)،علوم کامپیوتر(چندبخشی)،مهندسی کامپیوتر(سخت افزار)چندبخشی ۱۱۱۵۱۴۳ - ،مهندسی مدیریت اجرایی (چندبخشی) ۱۱۱۵۱۹۱ - ،علوم کامپیوتر۱۱۱۹۰۱۰

۹-

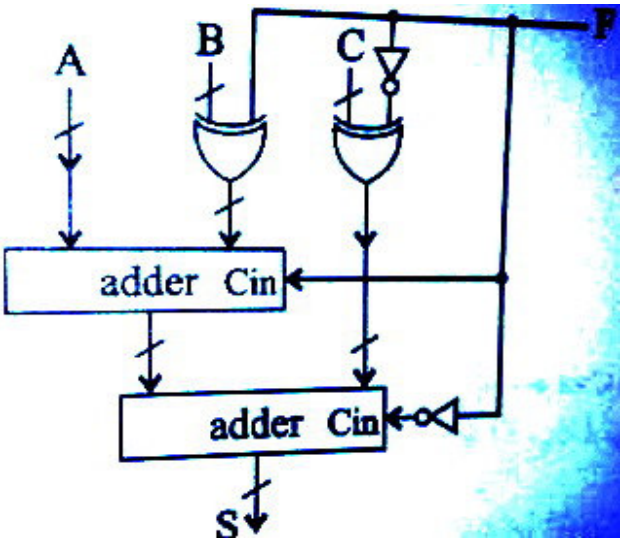

به فرض داشتن سیستم نمایش اعداد مکمل ۲، مقدار تولید شده S در مدار زیر چیست؟

۱. if f=0 then S = A + B – C else S = A – B + C

۲. if f=0 then S = A - B – C else S = A + B - C

۳. if f=1 then S = A + B – C + 1 else S = A – B + C +1

۴. if f=1 then S = A + B + C + 1 else S = A + B – C + 1

۱۰- کدامیک از جملات زیر در مورد دوپردازنده هم نسل (بایک تکنولوژی) صحیح نیست؟

۱. دستورالعمل های یک پردازنده RISC نسبتا ساده تر از یک پردازنده CISC است.

۲. حجم سخت افزار RISC (تعداد ترانزیستورها) خیلی بیشتر از CISC است.

۳. تعداد دستورالعمل های یک پردازنده RISC از یک پردازنده CISC کمتر است.

۴. تعداد دستورالعمل هایی که در واحد زمان به اجرا درمی آید در RISC بیشتر از CISC است.

WWW.20FILE.ORG

۱۱- اگر بخواهیم ضرب $A = (110011)_2$ را در $B = (101110)_2$ با اعمال کد بوت (booth) انجام دهیم به ترتیب چند عمل Shift وچند عمل Add/Sub باید انجام دهیم؟

۱. 4 Add/ sub , 5 shift
۲. 3 Add/ sub , 6 shift
۳. 6 Add/ sub , 6 shift
۴. 8 Add/ sub , 6 shift

۱۲- برای طراحی یک ضرب کننده آرایه ای (Array multiplier) برای ضرب یک عدد ۲۴ بیتی در یک عدد ۱۶ بیتی به چه عناصری نیاز داریم؟

۱. ۲۵۳ گیت AND و۲۳جمع کننده ۱۶ بیتی
۲. ۳۸۴ گیت AND و۱۵ جمع کننده ۱۶ بیتی
۳. ۴۰ گیت AND و۲۴ جمع کننده ۱۶ بیتی
۴. ۴۰ گیت AND و۱۶ جمع کننده ۲۴ بیتی

۱۳-

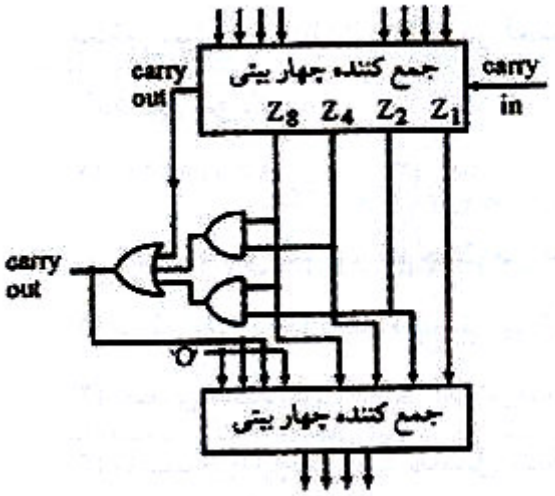

برای انجام عملیاتی ۱۶ بیتی از ۴ واحد عملیاتی زیر استفاده شده است. این چهار واحد با روش ripple carry (اتصال خروجی carry یک واحد به ورودی carry واحد بعدی)به یکدیگر متصل شده اند. چنانچه یکی از ورودی های ۱۶ بیتی ۳۷۵۰ وورودی دیگر ۹۷۶۰باشد نتیجه ی خروجی ۱۶ بیتی چه خواهد بود؟

۱. ۱۳۵۱۰
۲. CEBO
۳. ۳۵۹۰
۴. ۳۵۱۰

WWW.20FILE.ORG

تعداد سوالات : تستی : ۲۵ تشریحی : ۵ **زمان آزمون (دقیقه) : تستی : ۶۰ تشریحی : ۶۰** **سری سوال : ۱ یک**

درس : معماری کامپیوتر

رشته تحصیلی/کد درس : مهندسی کامپیوتر(نرم افزار)،مهندسی کامپیوتر(نرم افزار)کاردانی،مهندسی کامپیوتر(گرایش نرم افزار) ۱۱۱۵۰۸۲ - ،مهندسی فناوری اطلاعات،مهندسی فناوری اطلاعات (چندبخشی)،مهندسی کامپیوتر-نرم افزار(چندبخشی)،علوم کامپیوتر(چندبخشی)،مهندسی کامپیوتر(سخت افزار)چندبخشی ۱۱۱۵۱۴۳ - ،مهندسی مدیریت اجرایی (چندبخشی) ۱۱۱۵۱۹۱ - ،علوم کامپیوتر۱۱۱۹۰۱۰

۱۴- یک واحد محاسباتی لوله ای دارای پنج قسمت بازمان اجرای ns28،ns23، ns 39، ns36 و ns 64 است .اگر از ثبات هایی باتاخیر یک ns در بین قسمت های مختلف لوله استفاده شده باشد. حداکثر تسریع این واحد محاسباتی نسبت به تاخیر غیرخط لوله ای برای اجرای یک برنامه با تعداد دستورات زیاد چقدر است؟

۱. ۲/۹۲ ۲. ۳/۵ ۳. ۵ ۴. ۷/۹۲

۱۵- در یک سیستم pipline با پنج مرحله ،execute، operand fetch ، decode ،fetch و write بین دستورات زیر چند دستور NOP باید قرار بگیرد تا pipline پر باشد؟(منظور از [move x،y] انتقال اطلاعات خانه حافظه y در رجیستر x است.)

$$1-mov \quad r_1, r_2$$
$$2-move \quad r_4, r_5$$
$$3-move \quad r_2, [100]$$

۱. بین اول ودوم صفر وبین دوم وسوم یک
۲. بین اول ودوم صفر وبین دوم وسوم دو
۳. بین اول ودوم یک وبین دوم وسوم یک
۴. بین اول ودوم صفر وبین دوم وسوم صفر

WWW.20FILE.ORG

تعداد سوالات : تستی : ۲۵ **تشریحی :** ۵ | **زمان آزمون (دقیقه) : تستی :** ۶۰ **تشریحی :** ۶۰ | **سری سوال :** ۱ یک

درس : معماری کامپیوتر

رشته تحصیلی/کد درس : مهندسی کامپیوتر(نرم افزار)،مهندسی کامپیوتر(نرم افزار)کاردانی،مهندسی کامپیوتر(گرایش نرم افزار) ۱۱۱۵۰۸۲ - ،مهندسی فناوری اطلاعات،مهندسی فناوری اطلاعات (چندبخشی)،مهندسی کامپیوتر-نرم افزار(چندبخشی)،علوم کامپیوتر(چندبخشی)،مهندسی کامپیوتر(سخت افزار)چندبخشی ۱۱۱۵۱۴۳ - ،مهندسی مدیریت اجرایی (چندبخشی) ۱۱۱۵۱۹۱ - ،علوم کامپیوتر۱۱۱۹۰۱۰

۱۶-

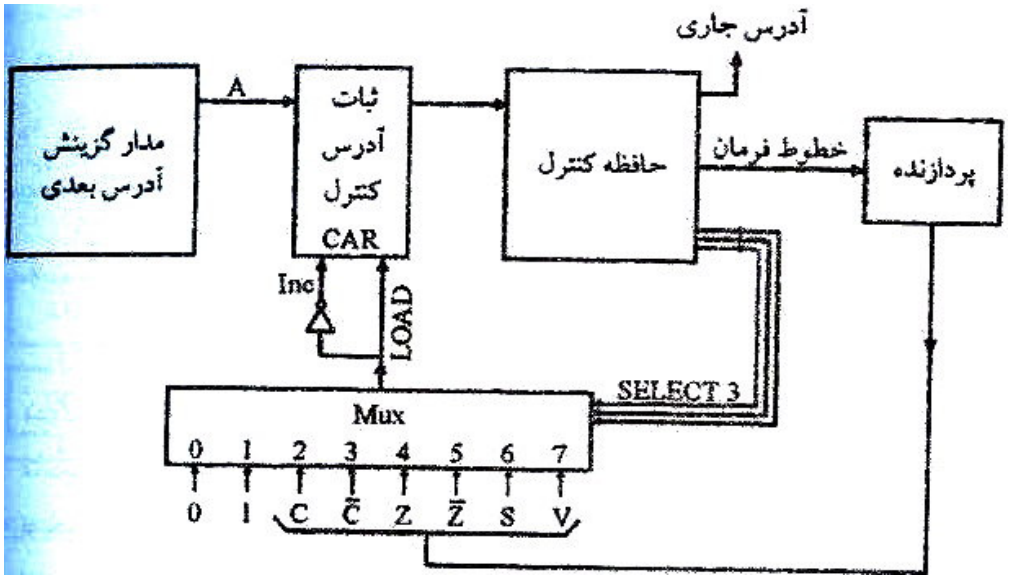

شکل زیر بخشی از واحد کنترل ریزبرنامه پذیر می باشد. مشخص کنید اگر A =36 و(select =(010 و CAR =20 وپردازنده دستور R_1-R_2 را اجراکرده باشد کدام گزاره صحیح است ؟(R_1 وR_2 بدون علامت فرض شده اند)(تفریق به روش مکمل دوانجام می شود)

۱. if $(R_1 \geq R_2)$ then CAR ←36 else CAR←21 1)

۲. if $(R_1 > R_2)$ then CAR ←21 else CAR←36 1)

۳. if $(R_1 \leq R_2)$ then CAR ←21 else CAR←36 1)

۴. if $(R_1 < R_2)$ then CAR ←36 else CAR←21 1)

۱۷- در طراحی حافظه از دو لایه (L_1,L_2) استفاده شده است.تاخیر دستیابی به L_1 برابر ۱ns وبرای L_2 برابر ۱۰ns است.زمان دستیابی به حافظه اصلی برای یک بلوک ۱۰۰ns می باشد.اگر درصدخطا(miss) برای L_1 وL_2 به ترتیب ۱۰٪ و۵۰٪ باشدمتوسط زمان رجوع به حافظه حدوداً چقدر است؟

۱. ۷ns ۲. ۱۱ns ۳. ۶۰ns ۴. ۶۱ns

WWW.20FILE.ORG

تعداد سوالات : تستی : ۲۵ تشریحی : ۵ **زمان آزمون (دقیقه) : تستی : ۶۰ تشریحی : ۶۰** **سری سوال : ۱ یک**

درس : معماری کامپیوتر

رشته تحصیلی/کد درس : مهندسی کامپیوتر(نرم افزار)،مهندسی کامپیوتر(نرم افزار)کاردانی،مهندسی کامپیوتر(گرایش نرم افزار) ۱۱۱۵۰۸۲ - ،مهندسی فناوری اطلاعات،مهندسی فناوری اطلاعات (چندبخشی)،مهندسی کامپیوتر-نرم افزار(چندبخشی)،علوم کامپیوتر(چندبخشی)،مهندسی کامپیوتر(سخت افزار)چندبخشی ۱۱۱۵۱۴۳ - ،مهندسی مدیریت اجرایی (چندبخشی) ۱۱۱۵۱۹۱ - ،علوم کامپیوتر۱۱۱۹۰۱۰

۱۸- در یک سیستم سلسله مراتب حافظه یک حافظه cache ویک حافظه اصلی وجود دارد کلمات حافظه اصلی ۴بایتی می باشند وحافظه از ۶۴بلاک تشکیل شده است حجم هر بلاک ۸کلمه است. حجم حافظه cache نیز برابر ۸بلاک است وساختار حافظه two-way set-associative cache است تعدادبیت های مورد نیاز برای فیلد های tag، set وword که در آدرس دهی حافظه استفاده می شودچقدر است؟

۱. tag = 4، set = 2، word = 3
۲. tag = 4، set = 2، word = 5
۳. tag = 5، set = 1، word = 3
۴. tag = 5، set = 1، word = 5

۱۹- مفهوم سرریزی ومکانیزم های کنترل آن :

۱. به دلیل محدودیت اندازه ثباتها مطرح می‌شوند.
۲. به دلیل افزایش سرعت پردازنده مطرح می شود.
۳. به منظور گسترش کارایی ثباتها مطرح می شود.
۴. هرسه مورد

۲۰-

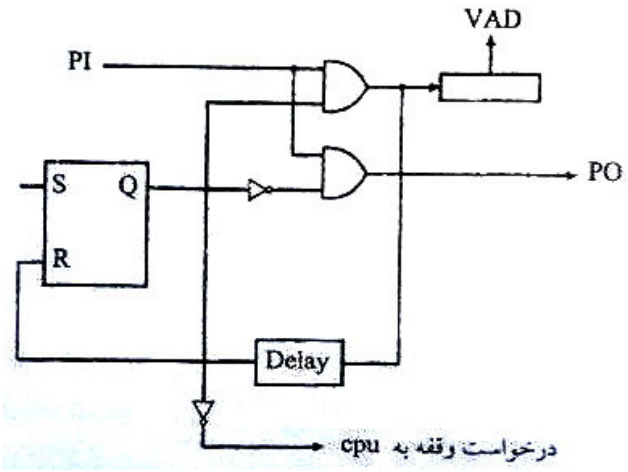

شکل مقابل معرف چیست ؟

۱. اولیت بندی وقفه با روش موازی
۲. اولویت بندی وقفه با روش polling
۳. یک مرحله از اولویت بندی وقفه با روش Dasiy-Chain
۴. مدار مربوطه به درخواست وتایید وقفه های برداری

WWW.20FILE.ORG

تعداد سوالات : تستی : ۲۵ تشریحی : ۵ | **زمان آزمون (دقیقه) : تستی : ۶۰ تشریحی : ۶۰** | **سری سوال : ۱ یک**

درس : معماری کامپیوتر

رشته تحصیلی/کد درس : مهندسی کامپیوتر(نرم افزار)،مهندسی کامپیوتر(نرم افزار)کاردانی،مهندسی کامپیوتر(گرایش نرم افزار) ۱۱۱۵۰۸۲ - ،مهندسی فناوری اطلاعات،مهندسی فناوری اطلاعات (چندبخشی)،مهندسی کامپیوتر-نرم افزار(چندبخشی)،علوم کامپیوتر(چندبخشی)،مهندسی کامپیوتر(سخت افزار)چندبخشی ۱۱۱۵۱۴۳ - ،مهندسی مدیریت اجرایی (چندبخشی) ۱۱۱۵۱۹۱ - ،علوم کامپیوتر۱۱۱۹۰۱۰

۲۱- کدام گزینه در مورد روش های I/O صحیح نیست ؟

۱. روش programmed I/O پردازنده اصلی رادرگیر عملیات I/O می کند.

۲. روش interrupted I/O پردازنده اصلی را درگیر عملیات I/O می کند.

۳. روش DMA I/O پردازنده اصلی را درگیر عملیات I/O می کند.

۴. روش I/O بااستفاده از هم پردازنده خاص I/O امکان نوشتن برنامه های مختلط از دستورات پردازنده اصلی وهم پردازنده I/O را می دهد.

۲۲- اگر رجیستر های ax و bxدورجیستر ۸بیتی باشند ودستور shr دستورالعمل شیفت به سمت راست ودستور and دستور العمل And منطقی ودستور Mov دستورالعمل انتقال که محتویات اپرند دوم رادر اول انتقال می دهد. قطعه برنامه زیر چه عملی انجام می دهد؟

```
Mov   bx , ax
Shr   ax, 1
Shr   ax ,1
Shr   ax ,1
And   bx , 7
```

۱. محتویات رجیستر ax را بر۸ تقسیم می کند وخارج قسمت رادر رجیستر ax قرار می دهد وباقی مانده رامحاسبه نمی کند.

۲. محتویات رجیستر ax را بر۸ تقسیم می کند وخارج قسمت رادر رجیستر ax قرار می دهد وتمام بیت های خارج قسمت به جز۳بیت اول راصفر می کند وانرا در bx قرار می دهد.

۳. محتویات رجیستر ax را بر۸ تقسیم می کند وخارج قسمت رادر رجیستر ax وباقی مانده رادر رجیستر bx قرار می دهد.

۴. هیچکدام

WWW.20FILE.ORG

تعداد سوالات : تستی : ۲۵ تشریحی : ۵ **زمان آزمون (دقیقه) : تستی : ۶۰ تشریحی : ۶۰** **سری سوال : ۱ یک**

درس : معماری کامپیوتر

رشته تحصیلی/کد درس : مهندسی کامپیوتر(نرم افزار)،مهندسی کامپیوتر(نرم افزار)کاردانی،مهندسی کامپیوتر(گرایش نرم افزار) ۱۱۱۵۰۸۲ - ،مهندسی فناوری اطلاعات،مهندسی فناوری اطلاعات (چندبخشی)،مهندسی کامپیوتر-نرم افزار(چندبخشی)،علوم کامپیوتر(چندبخشی)،مهندسی کامپیوتر(سخت افزار)چندبخشی ۱۱۱۵۱۴۳ - ،مهندسی مدیریت اجرایی (چندبخشی) ۱۱۱۵۱۹۱ - ،علوم کامپیوتر۱۱۱۹۰۱۰

۲۳- در طراحی قالب دستورالعمل های یک کامپیوتر، ۴بیت برای رمز عمل (opcode)،۲بیت برای ثبات ودوفیلد ۱۵بیتی برای آدرس وجود دارد .با توجه به قالب دستورالعمل، مشخصات این کامپیوتر چیست؟

۱. ۲۵۶دستورالعمل مختلف، ۲ثبات قابل استفاده توسط کاربر، وفضای ادرس حافظه ۳۲کیلوبایت

۲. ۱۶دستورالعمل مختلف، ۱۲۸ ثبات قابل استفاده توسط کاربر، وفضای آدرس حافظه ۶۴کیلوبایت

۳. ۱۶دستورالعمل مختلف، ۴ ثبات قابل استفاده توسط کاربر، وفضای آدرس حافظه ۳۲کیلوبایت

۴. هیچکدام

۲۴- یک پردازنده با مشخصات زیر پیاده سازی شده است :

- **واکشی دستورات ۲ پالس ساعت به طول می انجامد .**
- **اجرای دستورات ۳ پالس ساعت به طول می انجامد .**
- **پردازنده در سرعت ۱۰۰ مگاهرتز کار می کند .**
- **ایجاد تغییرات زیر ممکن است :**

الف) : انجام واکشی در یک پالس ساعت که باعث می گردد سرعت پردازنده به ۸۰ مگاهرتز کاهش یابد .
ب): اجرای دستورات در دو پالس ساعت که باعث می گردد سرعت پردازنده به ۷۵ مگاهرتز کاهش یابد .
ج): واکشی در ۳ پالس ساعت و اجرا در ۴ پالس ساعت که باعث می گردد سرعت تا ۱۵۰ مگاهرتز افزایش یابد .
چنانچه برنامه ای با تعداد دستور مشخص روی ساختارهای فوق اجرا شود کدام ساختار کمترین زمان اجرا را منجر می شود :

۱. ج ۲. ب ۳. الف ۴. الف و ب توأماً

۲۵- کدام گزینه مزیت عمده کنترل ریز برنامه نویسی شده در مقابل پیکربندی سخت افزاری می باشد.

۱. تغییر پیکربندی سخت افزار برای عملیات متفاوت

۲. عدم تغییر پیکربندی سخت افزار برای عملیات متفاوت

۳. سرعت بیشتر

۴. سرعت بیشتر و تغییر پیکربندی سخت افزار برای عملیات متفاوت

WWW.20FILE.ORG

تعداد سوالات : تستی : ۲۵ **تشریحی :** ۵ | **زمان آزمون (دقیقه) : تستی :** ۶۰ **تشریحی :** ۶۰ | **سری سوال :** ۱ یک

درس : معماری کامپیوتر

رشته تحصیلی/کد درس : مهندسی کامپیوتر(نرم افزار)،مهندسی کامپیوتر(نرم افزار)کاردانی،مهندسی کامپیوتر(گرایش نرم افزار) ۱۱۱۵۰۸۲ - ،مهندسی فناوری اطلاعات،مهندسی فناوری اطلاعات (چندبخشی)،مهندسی کامپیوتر-نرم افزار(چندبخشی)،علوم کامپیوتر(چندبخشی)،مهندسی کامپیوتر(سخت افزار)چندبخشی ۱۱۱۵۱۴۳ - ،مهندسی مدیریت اجرایی (چندبخشی) ۱۱۱۵۱۹۱ - ،علوم کامپیوتر۱۱۱۹۰۱۰

سوالات تشریحی

۱- سخت افزارمربوط به حافظه تداعیگر را به همراه یک سلول از آن بطور کامل رسم کرده و معادلات مدار انطباق را بنویسید. ۱.۱۷ نمره

۲- فلوچارت سیکل وقفه را در یک کامپیوتر پایه رسم کنید. ۱.۱۷ نمره

۳- دربرخی از محاسبات علمی لازم است تا رابطه حسابی $(A_i+B_i)(C_i+D_i)$ با دنباله ای از اعداد انجام شود یک پیکر بندی خط لوله با سه قطعه را برای انجام آن رسم کنید ومحتوای تمامی ثبات های خط لوله را به ازاء i (۱تا 6)به صورت جدول رسم کنید؟ ۱.۱۷ نمره

۴- روش نگاشت مستقیم را در حافظه کش(نهان) با ذکر مثال توضیح دهید. ۱.۱۷ نمره

WWW.20FILE.ORG

تعداد سوالات : تستی : ۲۵ **تشریحی :** ۵ | **زمان آزمون (دقیقه) : تستی :** ۶۰ **تشریحی :** ۶۰ | **سری سوال :** ۱ یک

درس : معماری کامپیوتر

رشته تحصیلی/کد درس : مهندسی کامپیوتر(نرم افزار)،مهندسی کامپیوتر(نرم افزار)کاردانی،مهندسی کامپیوتر(گرایش نرم افزار) ۱۱۱۵۰۸۲ - ،مهندسی فناوری اطلاعات،مهندسی فناوری اطلاعات (چندبخشی)،مهندسی کامپیوتر-نرم افزار(چندبخشی)،علوم کامپیوتر(چندبخشی)،مهندسی کامپیوتر(سخت افزار)چندبخشی ۱۱۱۵۱۴۳ - ،مهندسی مدیریت اجرایی (چندبخشی) ۱۱۱۵۱۹۱ - ،علوم کامپیوتر۱۱۱۹۰۱۰

۵-

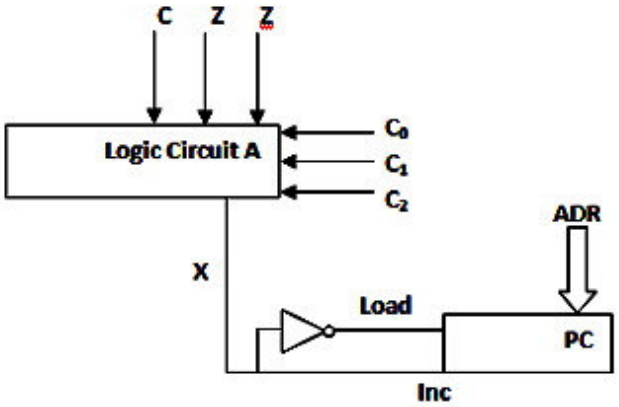

مدار زیر بخشی از کنترلر میکروپروگرام یک کامپیوتر ساده برای کنترل نمودن رجیستر PC می باشد . معادله خروجی X مدار منطقی A که برای کنترل PC به کار ۲.۳۲ نمره

می رود کدام است . کنترل های C_0 و C_1 و و C_2 طبق جدول داده شده عمل می کنند .

دستور العمل	C_2	C_1	C_0
Branch if Z=1	۰	۰	۰
Branch if Z=0	۱	۰	۰
Branch if C=1	۰	۱	۰
Branch if C=0	۱	۱	۰
Next Instruction	۰	۰	۱