WWW.20FILE.ORG

تعداد سؤالات: تستی: ۲۵ تشریحی: ۴ — زمان آزمون (دقیقه): تستی: ۶۰ تشریحی: ۶۰

نام درس: مدارهای الکترنیکی – الکترونیک (۱)

رشته تحصیلی/ کُد درس: نرم‌افزار (سنتی- تجمیع)- سخت‌افزار: ۱۱۱۵۰۷۰- مدیریت اجرایی : ۱۳۱۱۰۲۰ – مهندسی برق (کنترل)- مهندسی برق(قدرت) مهندسی برق (مخابرات) – برق (مهندسی پزشکی (بیوالکترونیک)) – مهندسی پزشکی (بالینی): ۱۳۱۹۰۱۹- رباتیک ۱۳۱۹۰۳۶

استفاده از: ماشین حساب ساده **مجاز است.**

۱. در یک ترانزیستور BJT از نوع PNP ناخالصی کدام قسمت یا قسمت ها از همه بیشتر است؟

الف. امیتر و بیس
ب. امیتر
ج. کلکتور
د. کلکتور و بیس

۲. از نظر ابعاد لایه های ترانزیستور

الف.کلکتور بزرگترین، امیتر متوسط و بیس کوچکترین است.

ب.امیتر بزرگترین، کلکتور متوسط و بیس کوچکترین است.

ج. بیس بزرگترین، کلکتور متوسط و امیتر کوچکترین است.

د. کلکتور بزرگترین، بیس متوسط و امیتر کوچکترین است.

۳. در یک ترانزیستور PNP، $I_S = 10\mu A, V_T = 25\ mV, V_{BE} = 0.5$ است. مقدار I_C چند میکرو آمپر است؟

الف. $10e^{20}$
ب. $10e^{10}$
ج. $10e^{-10}$
د. $10e^{-20}$

۴. با افزایش درجه حرارت ضریب هدایت نیمه هادی‌ها:

الف. افزایش می یابد.

ب. کاهش می یابد.

ج. ثابت می ماند

د. در نیمه هادی خالص افزایش و در نیمه هادی ناخالص کاهش می یابد.

۵. در یک اتصال PN هر چه درصد ناخالصی نیمه هادی نوع N و P بیشتر باشد؛

الف. عرض منطقه تخلیه بیشتر است.

ب. عرض منطقه تخلیه کمتر است.

ج.عرض منطقه تخلیه ارتباطی با درصد ناخالصی ندارد.

د. هیچکدام.

۶.

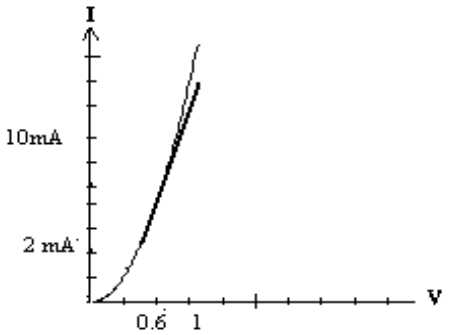

با توجه به منحنی مشخصه (I-V) زیر در یک دیود، مقدار r_d دیود چند اهم است؟

الف.۵۰
ب. ۱۰۰
ج.۵
د. ۲۰

WWW.20FILE.ORG

تعداد سؤالات: تستی: ۲۵ تشریحی: ۴ — زمان آزمون (دقیقه): تستی: ۶۰ تشریحی: ۶۰

نام درس: مدارهای الکترنیکی – الکترونیک (۱)

رشته تحصیلی/ کُد درس: نرم‌افزار (سنتی- تجمیع)- سخت‌افزار: ۱۱۱۵۰۷۰- مدیریت اجرایی : ۱۳۱۱۰۲۰ – مهندسی برق (کنترل)- مهندسی برق(قدرت) مهندسی برق (مخابرات) – برق (مهندسی پزشکی (بیوالکترونیک)) – مهندسی پزشکی (بالینی): ۱۳۱۹۰۱۹- رباتیک ۱۳۱۹۰۳۶

استفاده از: ماشین حساب ساده — **مجاز است.**

۷. کدام گزینه در مورد مقاومت استاتیک دیود صحیح است؟

الف. h_{re}

ب. $R_S = \frac{\partial V_D}{\partial I_D}$

ج. $R_S = \frac{\Delta V_D}{\Delta I_D}$

د. $R_S = \frac{26mV}{I_D}$

۸. دیود نوری.....

الف. با عبور جریان از خود نور ساطه می کند.

ب. یک نوع LED است.

ج. تابش نور به آن باعث افزایش جریان می شود.

د. دارای مقاومت منفی در منحنی مشخصه خود می باشد.

۹. دیود زنر به در کدام مدارها مورد استفاده می باشد؟

الف. فقط به عنوان رگولاتور ولتاژ در مدارت بکار می رود.

ب. اغلب در مدارهای رگولاتور و گاهی در مدارهای برش دهنده مورد استفاده قرار می گیرد.

ج. به عنوان رگولاتور، برش دهنده و یکسوساز در مدارت بکار می رد.

د. به عنوان رگولاتور و چند برابر کننده ولتاژ مورد استفاده است.

۱۰. کدام یک از مدارت زیر غیر عملی می باشد؟

الف.
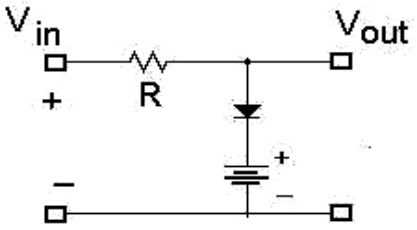

ب.
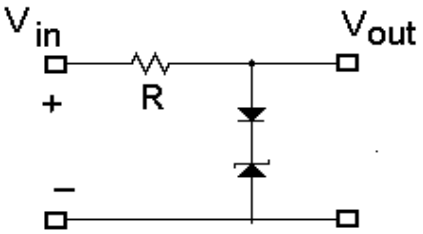

ج.
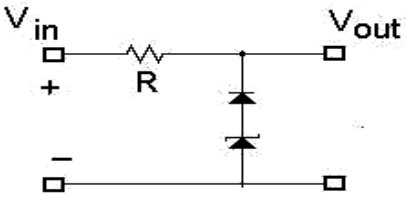

د.
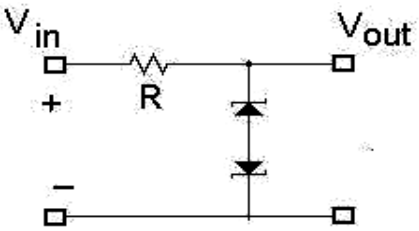

WWW.20FILE.ORG

تعداد سؤالات: تستی: ۲۵ تشریحی: ۴ — زمان آزمون (دقیقه): تستی: ۶۰ تشریحی: ۶۰

نام درس: مدارهای الکترنیکی – الکترونیک (۱)

رشته تحصیلی/ کُد درس: نرم‌افزار (سنتی- تجمیع)- سخت‌افزار: ۱۱۱۵۰۷۰- مدیریت اجرایی : ۱۳۱۱۰۲۰ – مهندسی برق (کنترل)- مهندسی برق(قدرت) مهندسی برق (مخابرات) – برق (مهندسی پزشکی (بیوالکترونیک)) – مهندسی پزشکی (بالینی): ۱۳۱۹۰۱۹- رباتیک ۱۳۱۹۰۳۶

استفاده از: ماشین حساب ساده **مجاز است.**

۱۱.

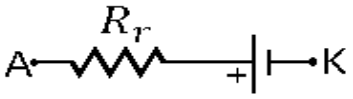

مدار معادل دیودی در مدل خطی پاره ایی مطابق روبرو می باشد، این دیود.....

الف. در حال هدایت است
ب. ایده ال است.
ج. به صورت معکوس بایاس شده است.
د. سوخته است.

۱۲.

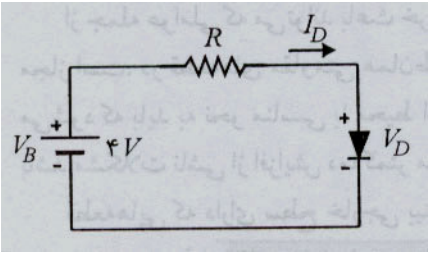

در مدار شکل زیر، اگر ولتاژ و جریان نامی دیود سیلیکن به ترتیب $0.7V$ و $10mA$ باشد، مقاومت دینامیکی در دمای $300^{\circ}K$ و در جریان نامی ، چقدر است ؟

الف. 33Ω
ب. 330Ω
ج. 70Ω
د. 5.2Ω

۱۳.

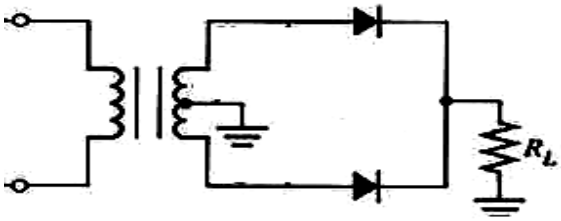

در مدار زیر V_{dc} دو سر مقاومت بار $R_L = 1K$ با فرض $V_m = 8.5V$ چند ولت است(دیود ها ایده ال است)؟

الف. ۲/۷
ب. ۶/۸
ج. ۵/۴
د. ۴/۷

۱۴. بازده یکسوساز نیم موج برابر است با....

الف. ۴۰٪
ب. ۸۱٪
ج. ۷۵٪
د. ۳۰٪

۱۵.

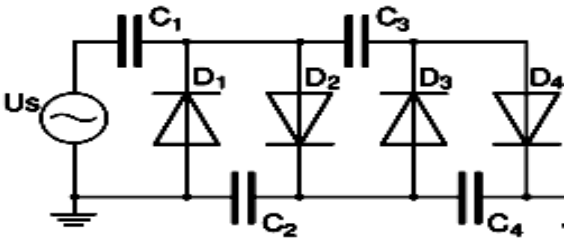

مدار زیر چه نام دارد؟

الف. سه برابر کننده ولتاژ
ب. چهار برابر کننده ولتاژ
ج. پنج برابر کننده ولتاژ
د. دوبرابر کننده ولتاژ

WWW.20FILE.ORG

تعداد سؤالات: تستی: ۲۵ تشریحی: ۴ — زمان آزمون (دقیقه): تستی: ۶۰ تشریحی: ۶۰

نام درس: مدارهای الکترنیکی – الکترونیک (۱)

رشته تحصیلی/ کُد درس: نرم‌افزار (سنتی- تجمیع)- سخت‌افزار: ۱۱۱۵۰۷۰- مدیریت اجرایی : ۱۳۱۱۰۲۰ – مهندسی برق (کنترل)- مهندسی برق(قدرت) مهندسی برق (مخابرات) – برق (مهندسی پزشکی (بیوالکترونیک)) – مهندسی پزشکی (بالینی): ۱۳۱۹۰۱۹- رباتیک ۱۳۱۹۰۳۶

استفاده از: ماشین حساب ساده **مجاز است.**

۱۶. فرکانس موج خروجی در یکسوساز تمام موج چقدر است؟

الف. برابر فرکانس موج ورودی
ب. نصف فرکانس موج ورودی
ج. صفر
د. دو برابر فرکانس موج ورودی

۱۷. می خواهیم سیگنال $V_m = \sin \omega t$ را به $V_m + V_m \sin \omega t$ تبدیل کنیم. کدام مدار برای اینکار مناسب است؟

الف.
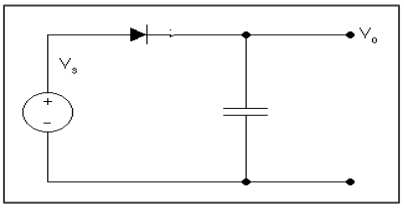

ب.
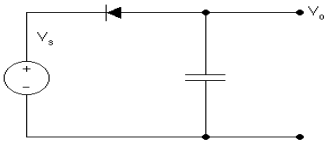

ج.
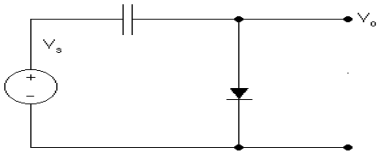

د.
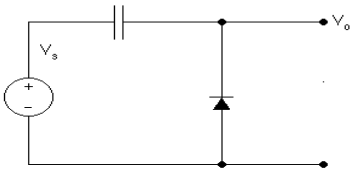

۱۸. کدام گزینه صحیح است؟

الف. I_{CEO} همیشه برابر I_{CO} است.
ب. در ناحیه قطع ترانزیستور $V_{CE} << V_{CC}$
ج. در ناحیه قطع ترانزیستور $I_E \neq 0$ است.
د. در ناحیه اشباع ترانزیستور $I_B \geq \frac{V_{CC}}{\beta R_c}$

۱۹.

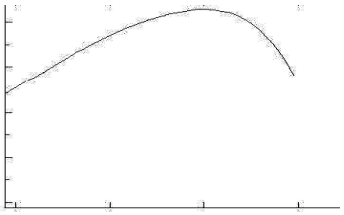

شکل مقابل کدام منحنی می تواند باشد؟

الف. $h_{fe} = f(V_{BE})$
ب. $h_{fe} = f(I_C)$
ج. $V_{BE} = f(I_C)$
د. $V_{BE} = f(h_{fe})$

۲۰.

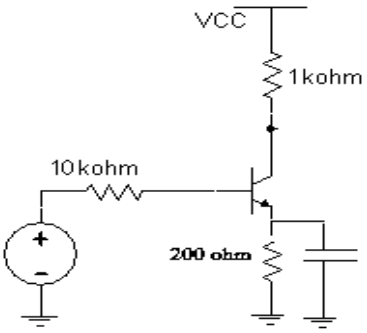

در مدار مقابل ضریب زاویه خط بار DC کدام است؟

الف. $-\frac{1}{1200}$
ب. $-\frac{1}{1000}$
ج. $+\frac{1}{1000}$
د. $+\frac{1}{1200}$

WWW.20FILE.ORG

تعداد سؤالات: تستی: ۲۵ تشریحی: ۴ — زمان آزمون (دقیقه): تستی: ۶۰ تشریحی: ۶۰

نام درس: مدارهای الکترنیکی – الکترونیک (۱)

رشته تحصیلی/ کُد درس: نرم‌افزار (سنتی- تجمیع)- سخت‌افزار: ۱۱۱۵۰۷۰- مدیریت اجرایی : ۱۳۱۱۰۲۰ – مهندسی برق (کنترل)- مهندسی برق(قدرت) مهندسی برق (مخابرات) – برق (مهندسی پزشکی (بیوالکترونیک)) – مهندسی پزشکی (بالینی): ۱۳۱۹۰۱۹- رباتیک ۱۳۱۹۰۳۶

استفاده از: ماشین حساب ساده **مجاز است.**

۲۱.

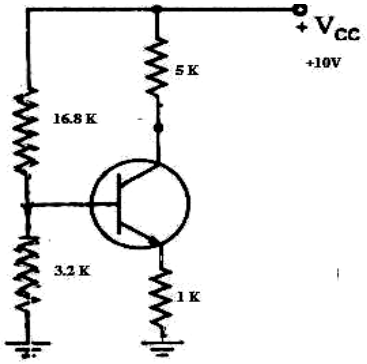

V_{CE} در مدار زیر چند ولت است؟ $(V_{BE(on)} = 0.6V)$

الف. ۲/۵

ب. ۵

ج. ۴

د. ۹

۲۲.

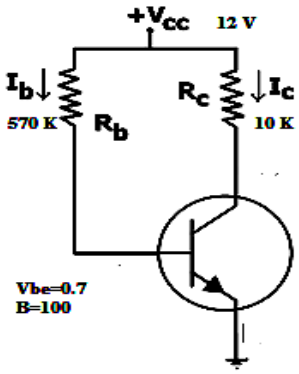

جریان کلکتور در مدار روبرو حدوداً چند میلی آمپر است؟

$V_{CE(sat)} = 0.1V$

$V_{BE(on)} = 0.7V$

$\beta = 100$

الف. ۰/۰۲

ب. ۰/۵

ج. ۲

د. ۱/۲

۲۳. در کدام نوع تقویت کننده بین ورودی و خروجی به اندازه ۱۸۰ درجه اختلاف فاز وجود دارد؟

الف. امیتر فالوور — ب. کلکتور مشترک

ج. بیس مشترک — د. امیتر مشترک

۲۴. در مدار معادل h ترانزیستور h_{re} با کدام رابطه تعریف می شود؟

الف. $\left.\frac{\Delta V_{CE}}{\Delta V_{BE}}\right|_{I_{BQ}}$ — ب. $\left.\frac{\Delta V_{BE}}{\Delta V_{CE}}\right|_{I_{BQ}}$

ج. $\left.\frac{\Delta V_{CE}}{\Delta I_{C}}\right|_{V_{BE}}$ — د. $\left.\frac{\Delta I_{C}}{\Delta V_{CE}}\right|_{V_{BE}}$

۲۵. در یک تقویت کننده بیس مشترک امپدانس ورودی .... و بهره جریان..... می باشد؟

الف. زیاد – β — ب. زیاد – یک

ج. کم – β — د. کم – یک

WWW.20FILE.ORG

تعداد سؤالات: تستی: ۲۵ تشریحی: ۴ — زمان آزمون (دقیقه): تستی: ۶۰ تشریحی: ۶۰

نام درس: مدارهای الکترنیکی – الکترونیک (۱)

رشته تحصیلی/ کُد درس: نرم‌افزار (سنتی- تجمیع)- سخت‌افزار: ۱۱۱۵۰۷۰- مدیریت اجرایی : ۱۳۱۱۰۲۰ – مهندسی برق (کنترل)- مهندسی برق(قدرت) مهندسی برق (مخابرات) – برق (مهندسی پزشکی (بیوالکترونیک)) – مهندسی پزشکی (بالینی): ۱۳۱۹۰۱۹- رباتیک ۱۳۱۹۰۳۶

استفاده از: ماشین حساب ساده **مجاز است.**

«سوالات تشریحی»

بارم هر سوال ۱/۵ نمره

۱.

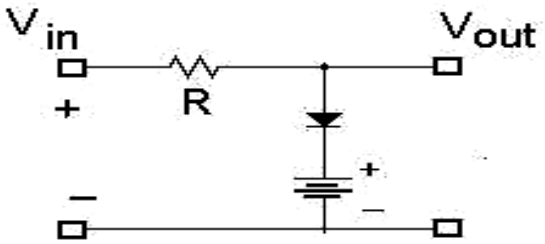

مشخصه خروجی و انتقالی مدار زیر را با فرض غیر ایده آل بودن دیود رسم کنید.

(ولتاژ منبع تغذیه ۳ ولت، پیک ولتاژ ورودی ۱۲ ولت)

۲.

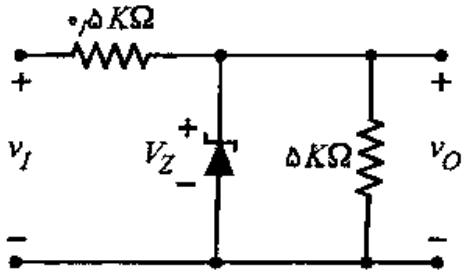

مدار تنظیم کننده ولتاژ زیر با مشخصات ذیل مفروض است:

$$I_K = 0.2\ mA,\ I_{Z,Max} = 10\ mA,\ V_Z = 5V$$

با فرض $r_z = 0$ حداقل و حداقل مجاز ولتاژ ورودی را تعیین کنید؟

۳.

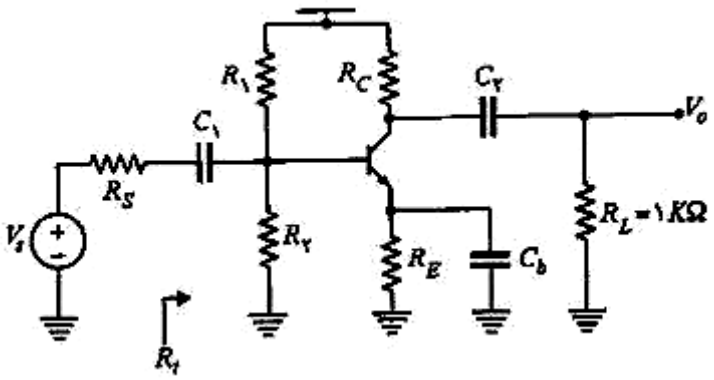

در مدار زیر با مفروضات زیر بهره ولتاژ و بهره جریان، مقاومت ورودی و مقاومت خروجی را محاسبه کنید؟

$$R_S = 100\Omega, R_2 = 4K\Omega,\ R_1 = 36k\Omega,\ R_C = 2.7K\Omega, V_{CC} = -20V\ , R_E = 210\Omega$$

WWW.20FILE.ORG

۴.

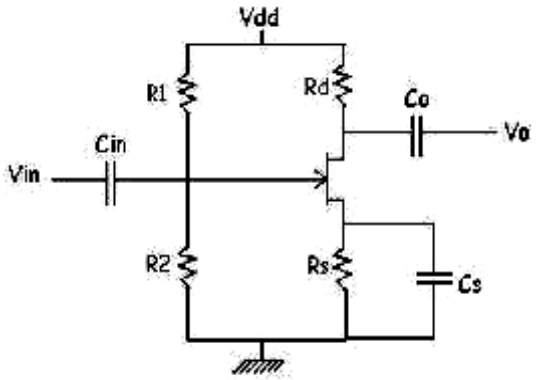

در مدار تقویت کننده سورس مشترک زیر مقاومت ورودی و فرمول مقاومت خروجی را به دست آورید؟