تعداد سوالات : تستی : ۲۵ **تشریحی :** ۵ | **زمان آزمون (دقیقه) : تستی :** ۶۰ **تشریحی :** ۶۰ | **سری سوال :** یک ۱

عنـــوان درس: معماری کامپیوتر

رشته تحصیلی/کد درس: مهندسی کامپیوتر(نرم افزار)،مهندسی کامپیوتر(گرایش نرم افزار) ۱۱۱۵۰۸۲ - ،مهندسی فناوری اطلاعات،مهندسی فناوری اطلاعات (چندبخشی)،مهندسی کامپیوتر-نرم افزار(چندبخشی)،علوم کامپیوتر(چندبخشی)،مهندسی کامپیوتر(سخت افزار)چندبخشی ۱۱۱۵۱۴۳ - ،مهندسی مدیریت اجرایی (چندبخشی) ۱۱۱۵۱۹۱ - ،علوم کامپیوتر۱۱۱۹۰۱۰

استفاده از ماشین حساب ساده مجاز است

۱- مفهوم این عبارت چیست؟

$T:R_2 \leftarrow R_1, R_1 \leftarrow R_2$

۱. اگر $T=1$ باشد محتوای دو ثبات R_1و R_2 را در یک پالس ساعت با یکدیگر عوض کن.

۲. اگر $T=1$ باشد محتوای ثبات R_1به R_2 منتقل کن و سپس هنگامی که $T=0$ است محتوای ثبات R_2 را به R_1 منتقل کن.

۳. محتوای دو ثبات R_1,R_2را باهم عوض کن.

۴. محتوای دو ثبات R_2,R_1 را باهم برابر کن.

۲-

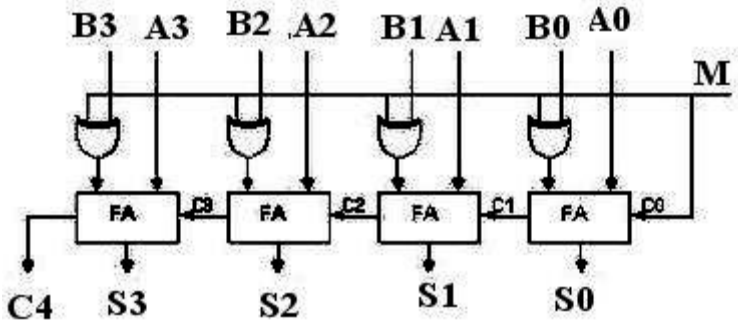

شکل زیر مربوط به کدام مدار است؟

۱. جمع کننده وافزایشگر۴ بیتی

۲. جمع کننده ۲ وتفریق کننده ۲بیتی

۳. جمع کننده و تفریق کننده ۴ بیتی

۴. جمع کننده ۲ بیتی

تعداد سوالات : تستی : ۲۵ تشریحی : ۵ | **زمان آزمون (دقیقه) : تستی : ۶۰ تشریحی : ۶۰** | **سری سوال : ۱ یک**

عنـــوان درس: معماری کامپیوتر

رشته تحصیلی/کد درس: مهندسی کامپیوتر(نرم افزار)،مهندسی کامپیوتر(گرایش نرم افزار) ۱۱۱۵۰۸۲ - ،مهندسی فناوری اطلاعات،مهندسی فناوری اطلاعات (چندبخشی)،مهندسی کامپیوتر-نرم افزار(چندبخشی)،علوم کامپیوتر(چندبخشی)،مهندسی کامپیوتر(سخت افزار)چندبخشی ۱۱۱۵۱۴۳ - ،مهندسی مدیریت اجرایی (چندبخشی) ۱۱۱۵۱۹۱ - ،علوم کامپیوتر۱۱۱۹۰۱۰

۳-

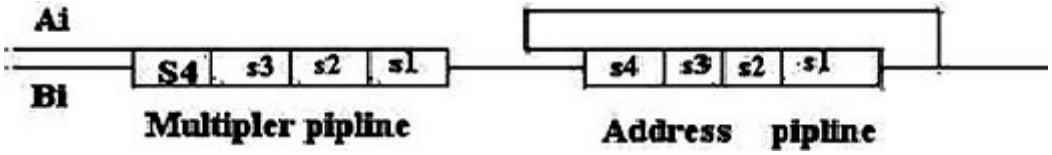

سیستم خط لوله زیر چه عملی انجام می دهد؟

۱. ضرب دو آرایه A و B
۲. محاسبه ضرب داخلی دو آرایه AوB
۳. محاسبه ضرب خارجی دو آرایه A وB
۴. ضرب ماتریسی Aو B

۴- تعداد کلاک سیکل ها برای پردازش ۲۰۰ عدد تکلیف در یک خط لوله شش قطعه کدام است؟

۱. ۱۲۰۰
۲. ۱۲۰
۳. ۲۰۵۰
۴. ۲۰۵

۵- در یک سیستم بدون خط لوله در ۵۰ns یک تکلیف را پردازش می کند. همان تکلیف را می توان در یک خط لوله با شش قطعه و با پالس۱۰ns پردازش نمود. نرخ افزایش سرعت پردازش را برای سیستم خط لوله با ۱۰۰ عدد تکلیف به دست آورید.

۱. ۵
۲. ۴/۸۱
۳. ۵/۸۱
۴. ۴

۶-

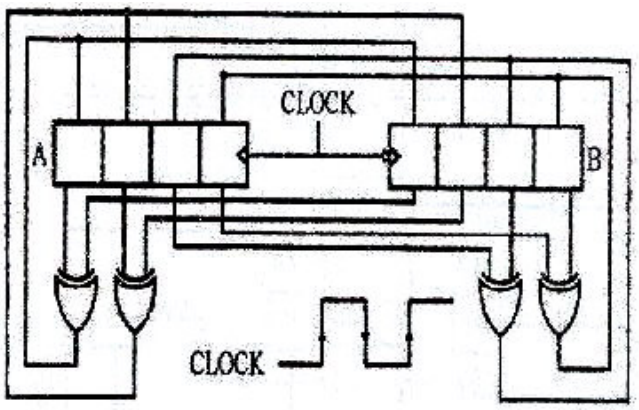

در شکل زیر ثبات A با لبه بالارونده وثبات B بالبه پایین رونده اطلاعات اعمال شده به ورودی خود را بار می کند. بعد از اعمال سیگنال clockچه اتفاقی می افتد؟

۱. محتوای دوثبات A وB جابجا می شود.
۲. ثبات Aبا مقدار B+A وثبات Bباصفر بار می شود.
۳. هردو ثبات A وB بامقدار A+B بار می شوند.
۴. محتوای دوثبات تغییر نمی کند.

۷- یک ضرب سه بیتی در سه بیتی را با کدام عناصر زیر می توان انجام داد؟

۱. ۹ گیت AND و ۲ جمع کننده تمام افزار(Full Adder)
۲. ۶ گیت AND و ۲ جمع کننده تمام افزار(Full Adder)
۳. ۹ گیت AND و ۳ جمع کننده تمام افزار(Full Adder)
۴. ۶ گیت AND و ۳ جمع کننده تمام افزار(Full Adder)

۸- کدام عبارت در مورد جمع کننده- تفریق کننده سلول دهدهی با روش BCD و افزونی ۳ درست است؟

۱. مدار مکمل گیر ۹ ، جمع کننده - تفریق کننده افزونی ۳ به راحتی طراحی می شود.
۲. مدار مکمل گیر ۹ ، جمع کننده - تفریق کننده BCDبه راحتی طراحی می شود.
۳. تفاوتی بین جمع کننده- تفریق کننده BCD و افزونی ۳ وجود ندارد.
۴. مدار مکمل گیر ۹ ،جمع کننده و تفریق کننده با هیچ کدام از روش های گفته شده طراحی نمی شود.

۹-

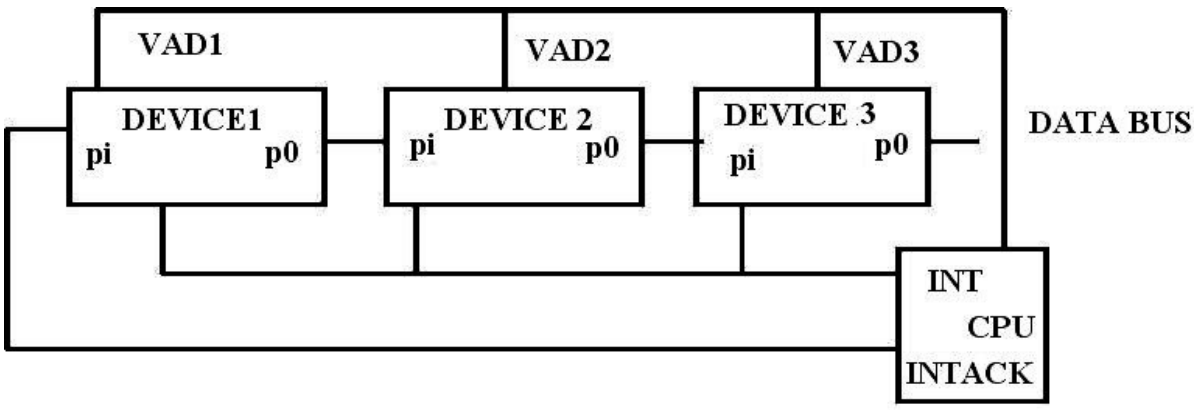

در شکل زیر دستگاه ۱ یک وقفه را بعد از اینکه دستگاه ۲ در خواست وقفه را به CPU داده و قبل از اینکه INTACK دستگاه۲ در یافت گردد به واحد CPU ارسال می نماید.بنابراین:

۱. ابتدا به در خواست دستگاه ۲ و سپس به در خواست دستگاه ۱ پاسخ داده می شود.
۲. ابتدا به در خواست دستگاه ۱ و سپس به در خواست دستگاه ۲ پاسخ داده می شود.
۳. فقط به در خواست دستگاه ۱ پاسخ داده می شود.
۴. به در خواست های ۱ و ۲ همزمان پاسخ داده می شود.

تعداد سوالات : تستی : ۲۵ تشریحی : ۵ | **زمان آزمون (دقیقه) : تستی : ۶۰ تشریحی : ۶۰** | **سری سوال : ۱ یک**

عنـــوان درس: معماری کامپیوتر

رشته تحصیلی/کد درس: مهندسی کامپیوتر(نرم افزار)،مهندسی کامپیوتر(گرایش نرم افزار) ۱۱۱۵۰۸۲ - ،مهندسی فناوری اطلاعات،مهندسی فناوری اطلاعات (چندبخشی)،مهندسی کامپیوتر-نرم افزار(چندبخشی)،علوم کامپیوتر(چندبخشی)،مهندسی کامپیوتر(سخت افزار)چندبخشی ۱۱۱۵۱۴۳ - ،مهندسی مدیریت اجرایی (چندبخشی) ۱۱۱۵۱۹۱ - ،علوم کامپیوتر۱۱۱۹۰۱۰

۱۰- در یک بافر FIFO با نرخm بایت در ثانیه وارد و با نرخ n بایت در ثانیه خارج می گردد. حجم FIFO برابر K بایت است . می کشد یک بافر خالی با m>n پر گردد و یک بافر پر با n>m خالی گردد.

۱. $k(n-m),\frac{m-n}{k}$ ۲. $\frac{n-m}{k},\frac{m-n}{k}$ ۳. $k(n-m),k(m-n)$ ۴. $kn-m,km-n$

۱۱- کنترل کننده DMA دارای سه ثبات است کدام ثبات شیوه انتقال را معین می کند؟

۱. ثبات آدرس ۲. ثبات شمارش کلمه ۳. ثبات کنترل ۴. ثبات داده

۱۲-

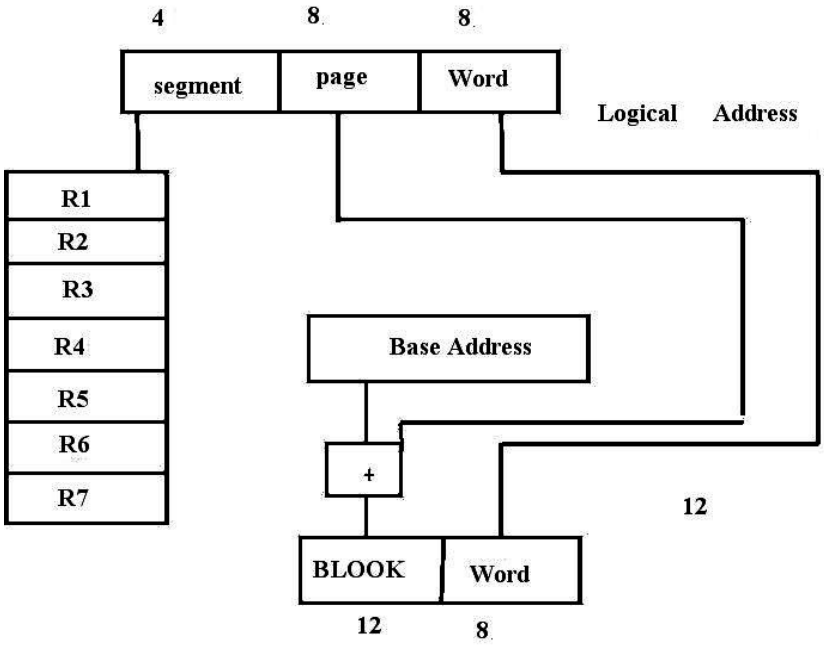

در یک سیستم قطعه بندی و صفحه بندی شکل زیر، درصورتی که بخواهیم آدرس منطقی ۳۴۶۷۱ به آدرس فیزیکی ۵۳۴۸۷۱ ترجمه شود ثبات Base و مقدار آن کدام است؟

۱. ثبات R2 و ۵۳۰۲ ۲. ثبات R2و ۵۴۰۰ ۳. ثبات R3 و۵۳۰۲ ۴. ثبات R3 و۵۴۰۰

۱۳- در صورتی که حافظه فیزیکی ۳۲K×12 و اندازه حافظه Cache برابر با ۵۱۲ باشد و سیستم از نگاشت تداعیگر استفاده کند، طول هر کلمه حافظه Cache چقدر باید باشد.

۱. ۳۲ ۲. ۳۰ ۳. ۲۷ ۴. ۱۵

تعداد سوالات : تستی : ۲۵ تشریحی : ۵ | **زمان آزمون (دقیقه) : تستی : ۶۰ تشریحی : ۶۰** | **سری سوال : ۱ یک**

عنـــوان درس: معماری کامپیوتر

رشته تحصیلی/کد درس: مهندسی کامپیوتر(نرم افزار)،مهندسی کامپیوتر(گرایش نرم افزار) ۱۱۱۵۰۸۲ - ،مهندسی فناوری اطلاعات،مهندسی فناوری اطلاعات (چندبخشی)،مهندسی کامپیوتر-نرم افزار(چندبخشی)،علوم کامپیوتر(چندبخشی)،مهندسی کامپیوتر(سخت افزار)چندبخشی ۱۱۱۵۱۴۳ - ،مهندسی مدیریت اجرایی (چندبخشی) ۱۱۱۵۱۹۱ - ،علوم کامپیوتر۱۱۱۹۰۱۰

۱۴- اگر فضای آدرس مجازی ۲۴ بیتی و فضای آدرس فیزیکی ۱۶ بیتی و اندازه صفحه 2^k کلمه باشد و فرمت آدرس مجازی و فیزیکی به صورت زیر باشد، تعداد بیت های Block ،word ،page کدام است.

آدرس مجازی

page	word

آدرس فیزیکی

Block	word

۱. page=14 ،word=10 ، Block=5

۲. page=12 ،word=11 ، Block=6

۳. page=12 ،word=10 ، Block=5

۴. page=13 ،word=11 ، Block=4

۱۵- با فرض داشتن یک ماشین پشته ای مشخص کنید دستورات زیر کدام عبارت را اجرا می کند؟

```
PUSH  A
PUSH  B
MUL
PUSH  C
SUB
PUSH  D
DIV
```

۱. $X=(A/B*D-C)$

۲. $X=(A*B/D-C)$

۳. $(A*B-C)/D$

۴. $(A/D*B)-C$

۱۶- معادل ارزیابی عبارات حسابی یا RPN عبارت زیر چیست؟

$$X=\frac{A-B+C*(D*E-F)}{G+H*K}$$

۱. $X=ABCDEFGHK-*-*+*+/$

۲. $X=ABCDEF-*-*+GHK*+/$

۳. $X=AB-CDE*F-*+GHK*+/$

۴. $X=ABCDE-*F-*+GHK*+/$

۱۷- کدام گزینه از مشخصه دستور RISC می باشد؟

۱. دستوراتی که کار خاصی انجام می دهند ولی بندرت به کار می رود.

۲. قالب دستورات با طول متغیر.

۳. دستوراتی که عملوند هارا در حافظه دستکاری می کند.

۴. روش آدرس دهی نسبتا کم

۱۸- یک کامپیوتر دارای واحد حافظه با ۲۵۶K کلمه ۳۲ بیتی است فرمت دستورات آن یک کلمه ای و به صورت شکل زیر است .

ADDRESS	REGCODE	OPCODE	I

I: بیت مستقیم

OPCODE: کد عملوند

REGCODE: 64 ریجستر داخلی کامپیوتر را آدرس دهی می کند.

ADDRESS: آدرس اپراند دستورالعمل در حافظه است.

تعداد بیت های فیلد های فرمت دستورالعمل کامپیوتر فوق کدام است؟

۱. I=1 و opcode=7 و REGCODE=6 و ADDRESS=17

۲. I=1 و opcode=7 و REGCODE=7 و ADDRESS=18

۳. I=1 و opcode=6 و REGCODE=7 و ADDRESS=17

۴. I=1 و opcode=7 و REGCODE=6 و ADDRESS=18

۱۹- اگر بخواهیم ضرب $A = (110011)_2$ را در $B = (101110)_2$ با اعمال کد بوت (booth) انجام دهیم به ترتیب چند عمل Shift وچند عمل Add/Sub باید انجام دهیم؟

۱. 3 Add/ sub , 6 shift

۲. 4 Add/ sub , 5 shift

۳. 6 Add/ sub , 6 shift

۴. 8 Add/ sub , 6 shift

تعداد سوالات : تستی : ۲۵ تشریحی : ۵ | **زمان آزمون (دقیقه) : تستی : ۶۰ تشریحی : ۶۰** | **سری سوال :** یک ۱

عنـــوان درس: معماری کامپیوتر

رشته تحصیلی/کد درس: مهندسی کامپیوتر(نرم افزار)،مهندسی کامپیوتر(گرایش نرم افزار) ۱۱۱۵۰۸۲ - ،مهندسی فناوری اطلاعات،مهندسی فناوری اطلاعات (چندبخشی)،مهندسی کامپیوتر-نرم افزار(چندبخشی)،علوم کامپیوتر(چندبخشی)،مهندسی کامپیوتر(سخت افزار)چندبخشی ۱۱۱۵۱۴۳ - ،مهندسی مدیریت اجرایی (چندبخشی) ۱۱۱۵۱۹۱ - ،علوم کامپیوتر۱۱۱۹۰۱۰

۲۰- قالب دستورالعمل زیر مربوط به کدام یک از دستورالعملهای کامپیوتر می باشد؟

15	14 12	11 0
0	110	Address

۱. دستورالعمل حافظه ای ، آدرس دهی مستقیم
۲. دستورالعمل حافظه ای ، آدرس دهی غیر مستقیم
۳. دستورالعمل ورودی- خروجی آدرس دهی مستقیم
۴. دستورالعمل ثباتی

۲۱- برای انجام مجموعه زیر عملیات $AC \leftarrow DR, DR \leftarrow AC$ در کامپیوتر پایه چند کلاک پالس نیاز است؟

۱. حداقل چهار پالس ساعت نیاز است.
۲. حداقل دو پالس ساعت نیاز است.
۳. حداقل یک پالس ساعت نیاز است.
۴. حداقل سه پالس ساعت نیاز است.

۲۲- RTL زیر مربوط به کدام دستورالعمل در کامپیو تر پایه(`پایه کتاب موریس مانو) می باشد؟

$D_4T_4 : PC \leftarrow AR, SC \leftarrow 0$

۱. انشعاب با ذخیره آدرس بازگشت
۲. افزایش و گذر اگر نتیجه صفر باشد.
۳. افزایش گذر
۴. انشعاب بدون شرط

۲۳- برای پیاده سازی یک باس ۳۲ بیتی با ۱۶ ریجستر با کمک مالتی پلکسر چه تعدادمالتی پلکسر و با چه اندازه ای نیاز است؟

۱. ۳۲ مالتی پلکسر ۱⟶۱۶ نیاز است.
۲. ۱۶ مالتی پلکسر ۱⟶۳۲ نیاز است
۳. ۵ مالتی پلکسر ۱⟶۴ نیاز است.
۴. ۱۴ مالتی پلکسر ۱⟶۱۶ نیاز است.

۲۴- اگر بخواهیم یک واحد حافظه با حجم ۲۰۴۸ بایت با حافظه های RAM 128×8 پیا ده سازی کنیم، تعداد حافظه های مورد نیاز، تعداد خطوط باس آدرس، تعداد خطوط برای DECODE نمودن تراشه های RAM کدام است؟

۱. ۴،۱۲،۱۶
۲. ۴،۱۱،۱۶
۳. ۶،۱۲،۱۴
۴. ۶،۱۲،۱۶

۲۵- دستورالعملی که در آن محتوی PC به آدرس داده شده در دستورالعمل اضافه می شود تا آدرس موثر را بسازد از کدام یک آزمون های آدرس دهی زیر استفاده می کند؟

۱. اندیس
۲. غیر مستقیم
۳. نسبی
۴. بلافصل

تعداد سوالات : تستی : ۲۵ **تشریحی :** ۵ | **زمان آزمون (دقیقه) : تستی :** ۶۰ **تشریحی :** ۶۰ | **سری سوال :** ۱ یک

عنـــوان درس: معماری کامپیوتر

رشته تحصیلی/کد درس: مهندسی کامپیوتر(نرم افزار)،مهندسی کامپیوتر(گرایش نرم افزار) ۱۱۱۵۰۸۲ - ،مهندسی فناوری اطلاعات،مهندسی فناوری اطلاعات (چندبخشی)،مهندسی کامپیوتر-نرم افزار(چندبخشی)،علوم کامپیوتر(چندبخشی)،مهندسی کامپیوتر(سخت افزار)چندبخشی ۱۱۱۵۱۴۳ - ،مهندسی مدیریت اجرایی (چندبخشی) ۱۱۱۵۱۹۱ - ،علوم کامپیوتر۱۱۱۹۰۱۰

سوالات تشریحی

۱- یک سیستم حافظه مجازی دارای فضای آدرس مجازی$8k$ کلمه وفضای آدرس فیزیکی $4k$ کلمه و اندازه هر صفحه $1k$ است با توجه به رجوعات زیر به صفحه ها (از چپ به راست)، تعداد نقص صفحه را برای الگوریتمهای FIFOوLRU کدام است . ۱،۱۷ نمره

۷و۵و۳و۲و۰و۱و۰و۴و۱و۶و۲و۱و۰و۲و۴

۲-

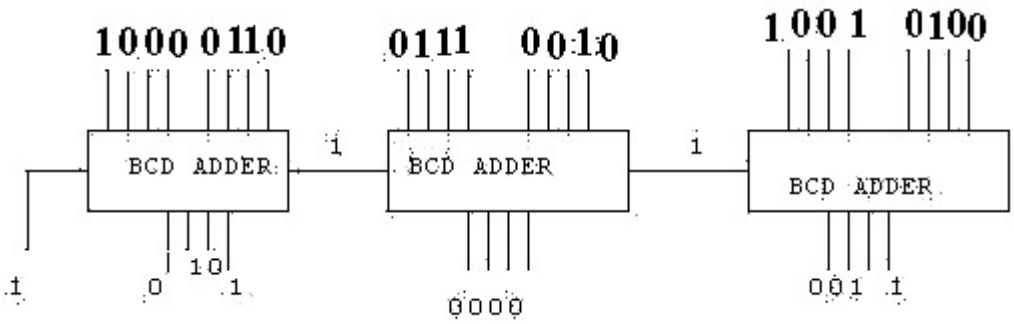

مشخص کنید مدار زیر چه عملی را انجام می دهد. ۱،۱۷ نمره

و با استفاده از ورودی های مدار نتیجه حاصل از مدار را به دست آورید؟

۳- با استفاده از دستورات سه آدرسه برنامه ای به زبان اسمبلی بنویسید که عبارت زیر را محاسبه کند؟ ۲،۳۳ نمره

$$X = (A+B)*(C+D)$$

۴- از وقفه الویت دار، وقفه الویت زنجیره ای را توضیح دهید؟ ۱،۱۷ نمره

۵- خط گذرگاه با بافر های سه حالته را برای ثبات های A،B،C،D ترسیم کنید؟ ۱،۱۶ نمره